Name: Klasse: Datum:

Punktebilder 3.2

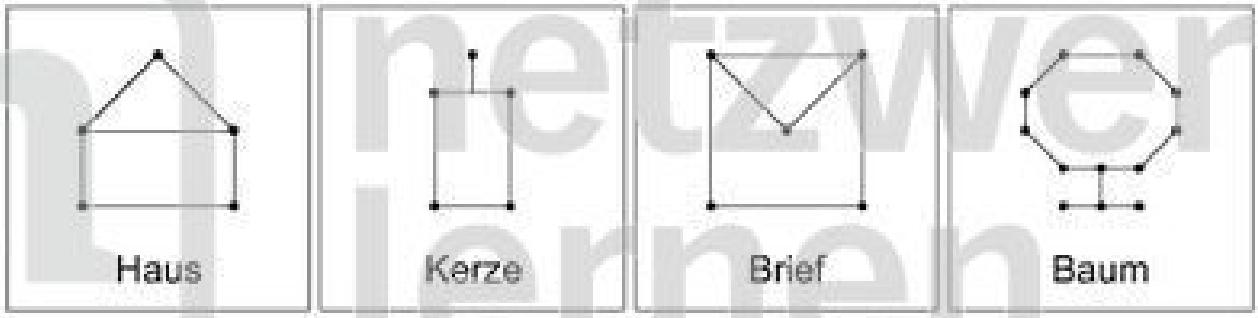

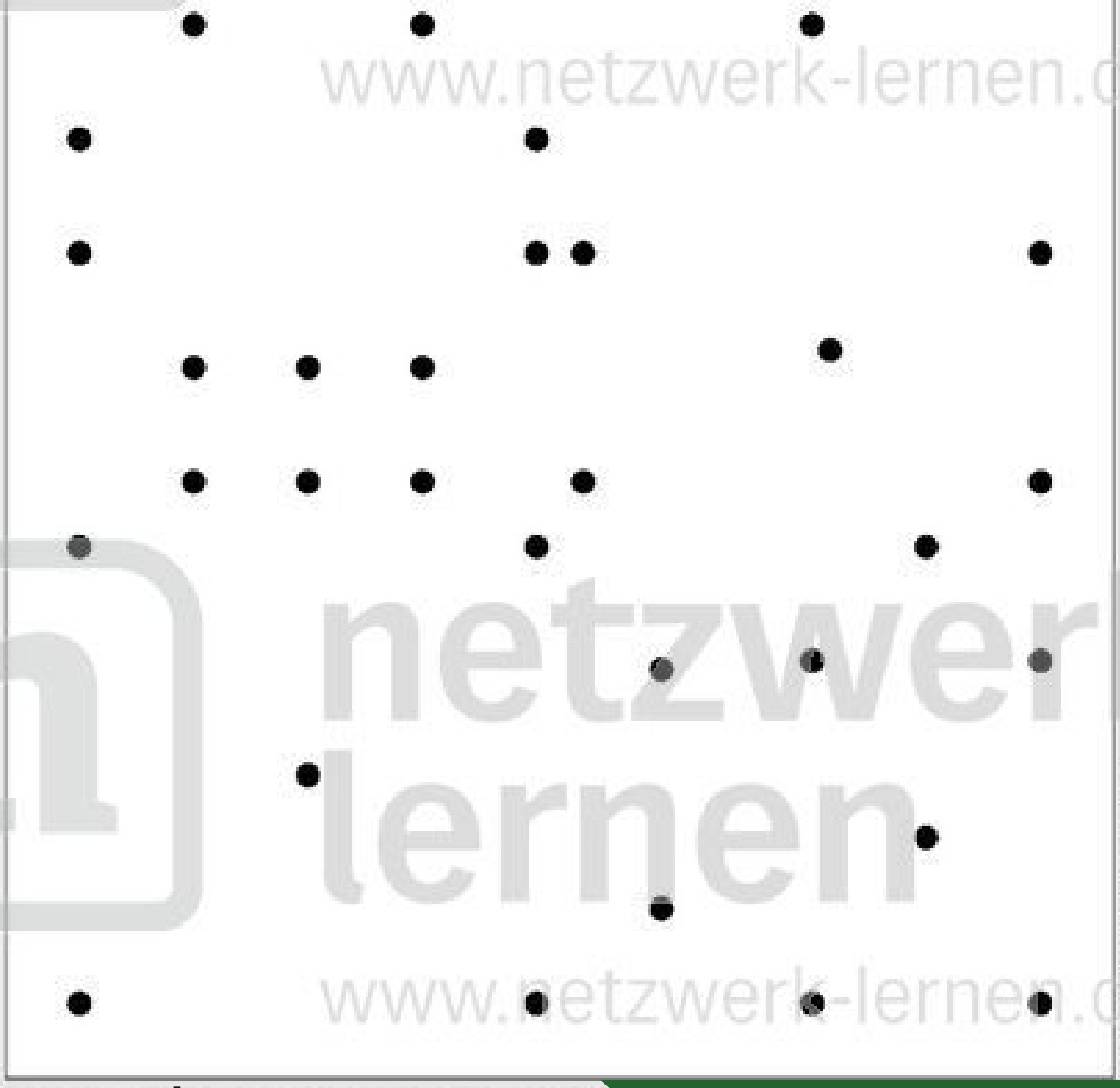

Suche die versteckten Bilder und zeichne deren Punktelinien nach!
Achtung: Es sind vier Punkte mehr da, als du brauchst!

© Michael Junga, Braunschweig 2010

netzwerk lernen
www.netzwerk-lernen.de
zur Vollversion

Name: Klasse: Datum:

Punktebilder 3.2 (L)

Suche die versteckten Bilder und zeichne deren Punktelinien nach!
Achtung: Es sind vier Punkte mehr da, als du brauchst!

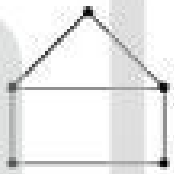
Haus

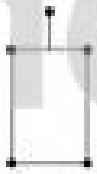
Kerze

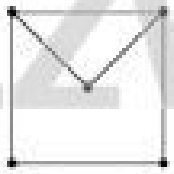
Brief

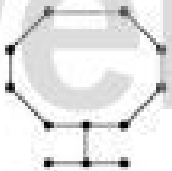
Baum

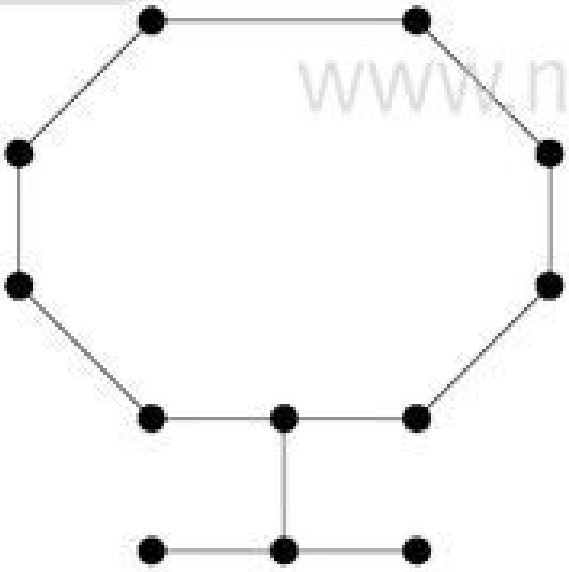

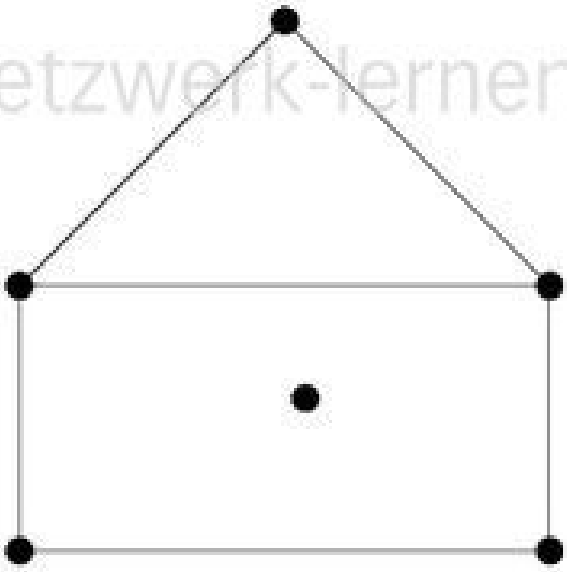

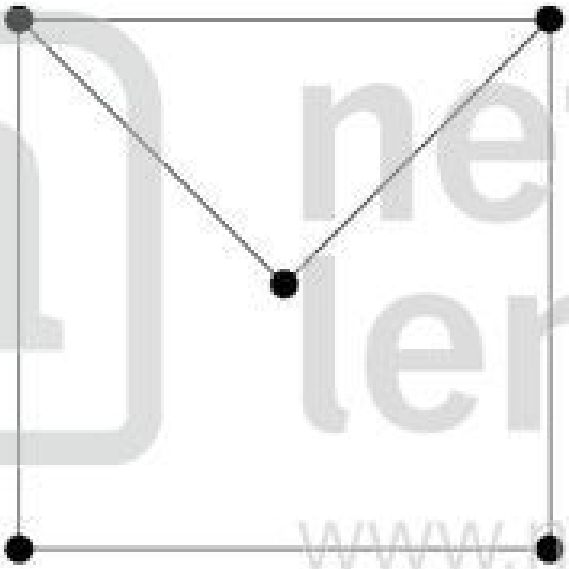

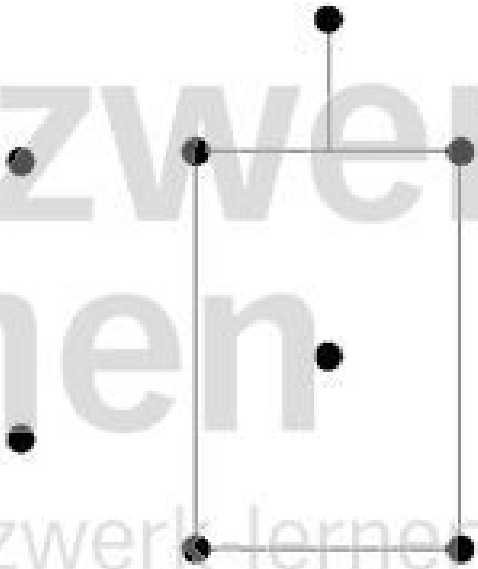

© Michael Junga, Braunschweig 2010

netzwerk lernen
www.netzwerk-lernen.de
zur Vollversion