Name: Klasse: Datum:

Rechenplan 3

12 – ☐ – ☐ = ☐

12 – ☐ – ☐ = ☐

12 – ☐ – ☐ = ☐

Schneide diese Zahlen sorgfältig aus und lege sie so auf den Rechenplan, dass alle Rechnungen aufgehen! Klebe dann die Zahlen auf die Felder und male sie farbig aus!

1 2 3 3

4 4 5 6 8

netzwerk lernen
www.netzwerk-lernen.de
zur Vollversion

Name: Klasse: Datum:

Rechenplan 4

14 – ☐ – ☐ = ☐

14 – ☐ – ☐ = ☐

14 – ☐ – ☐ = ☐

Schneide diese Zahlen sorgfältig aus und lege sie so auf den Rechenplan, dass alle Rechnungen aufgehen! Klebe dann die Zahlen auf die Felder und male sie farbig aus!

1 2 3 4

5 6 6 7 8

netzwerk lernen
www.netzwerk-lernen.de
zur Vollversion

Name: Klasse: Datum:

Rechenplan 5

	+		−		=	11
	+		−		=	11
	+		−		=	11

Schneide diese Zahlen sorgfältig aus und lege sie so auf den Rechenplan, dass alle Rechnungen aufgehen! Klebe dann die Zahlen auf die Felder und male sie farbig aus!

2 3 4 5

6 7 7 8 9

netzwerk lernen
www.netzwerk-lernen.de
zur Vollversion

Name: Klasse: Datum:

Rechenplan 6

	−		+		=	13
	−		+		=	13
	−		+		=	13

Schneide diese Zahlen sorgfältig aus und lege sie so auf den Rechenplan, dass alle Rechnungen aufgehen! Klebe dann die Zahlen auf die Felder und male sie farbig aus!

1 2 3 5

6 8 8 9 9

netzwerk lernen
www.netzwerk-lernen.de
zur Vollversion

Name: Klasse: Datum:

Rechenplan 7

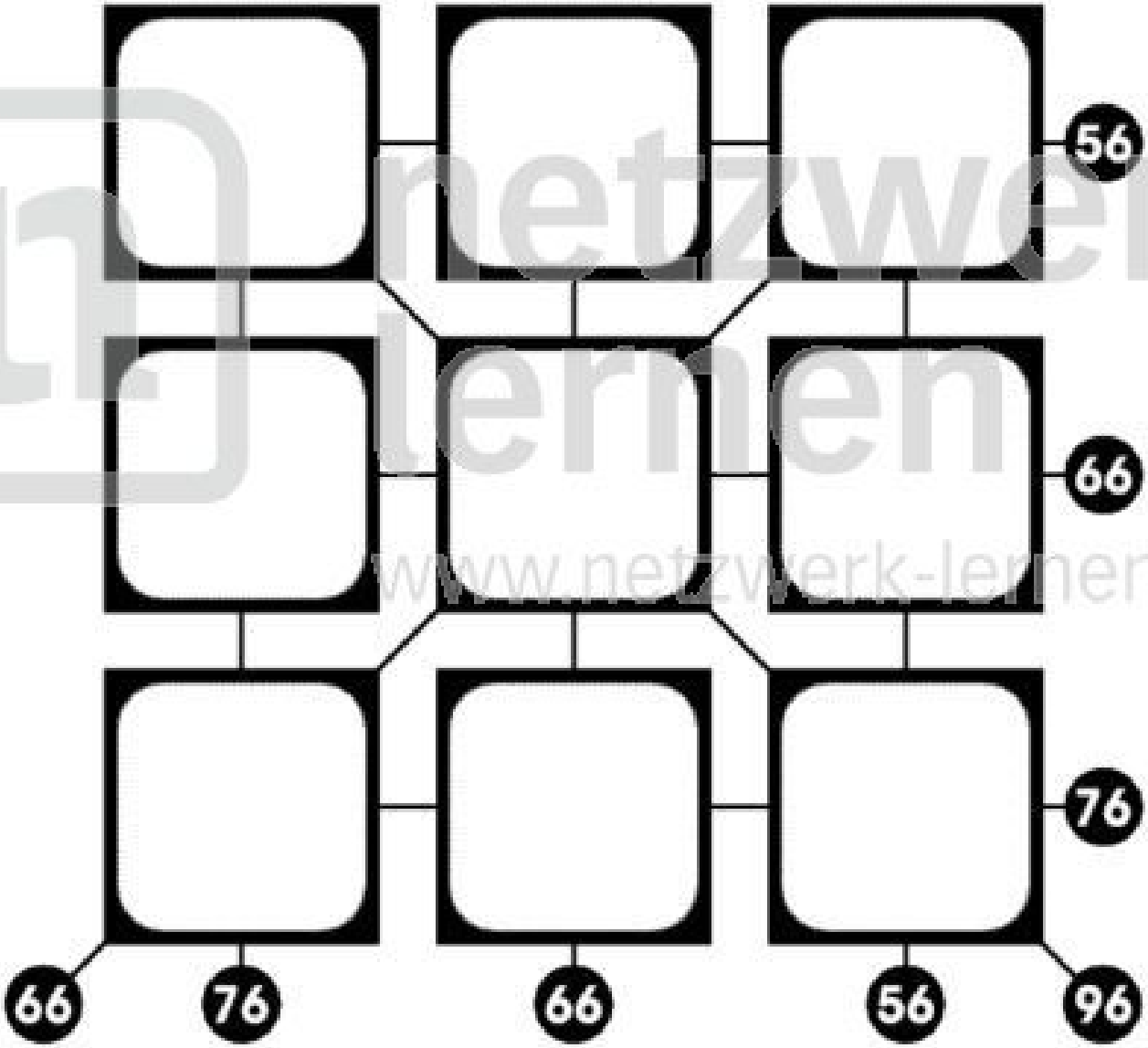

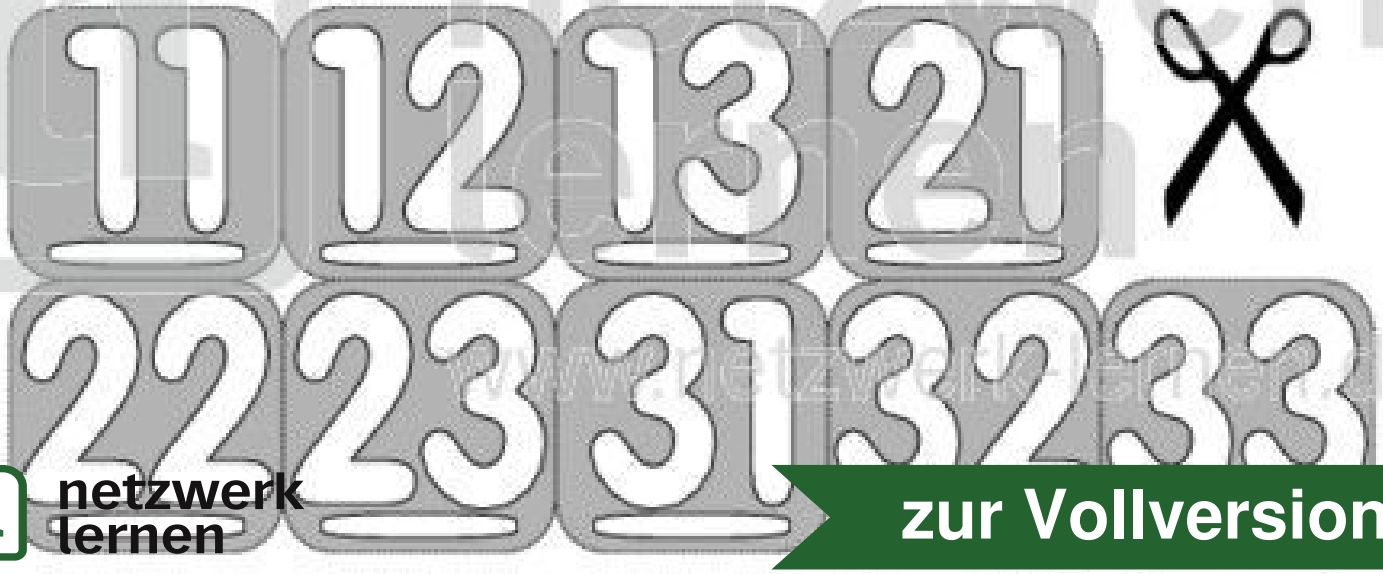

Schneide diese Zahlen sorgfältig aus und lege sie so auf den Rechenplan, dass die Summen der drei Zahlen die waagerecht, senkrecht und diagonal angegebenen Ergebnisse ergeben! Klebe dann die Zahlen auf die Felder und male sie farbig aus!

netzwerk lernen
www.netzwerk-lernen.de
netzwerk lernen
zur Vollversion

Name: Klasse: Datum:

Rechenplan 8

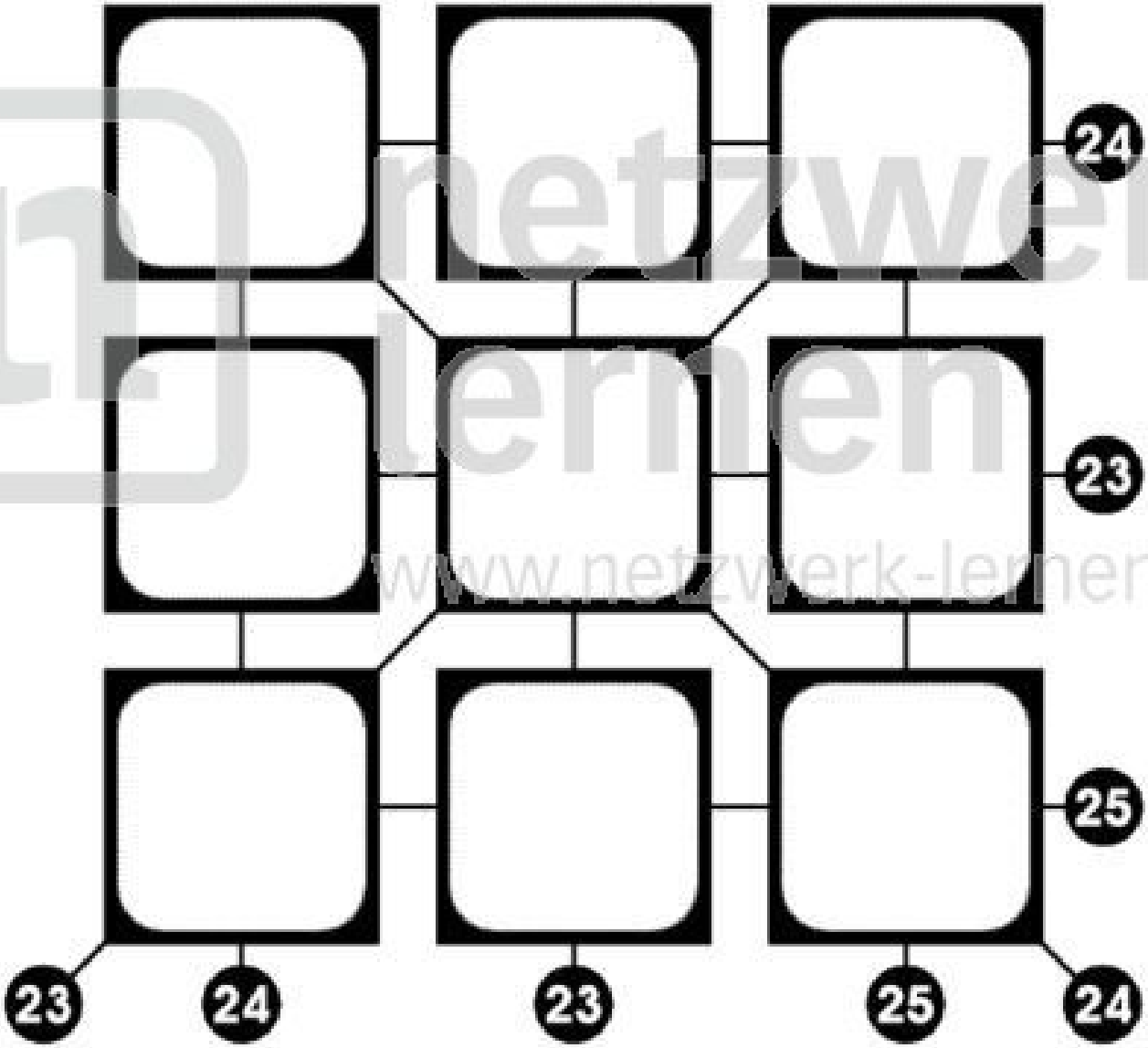

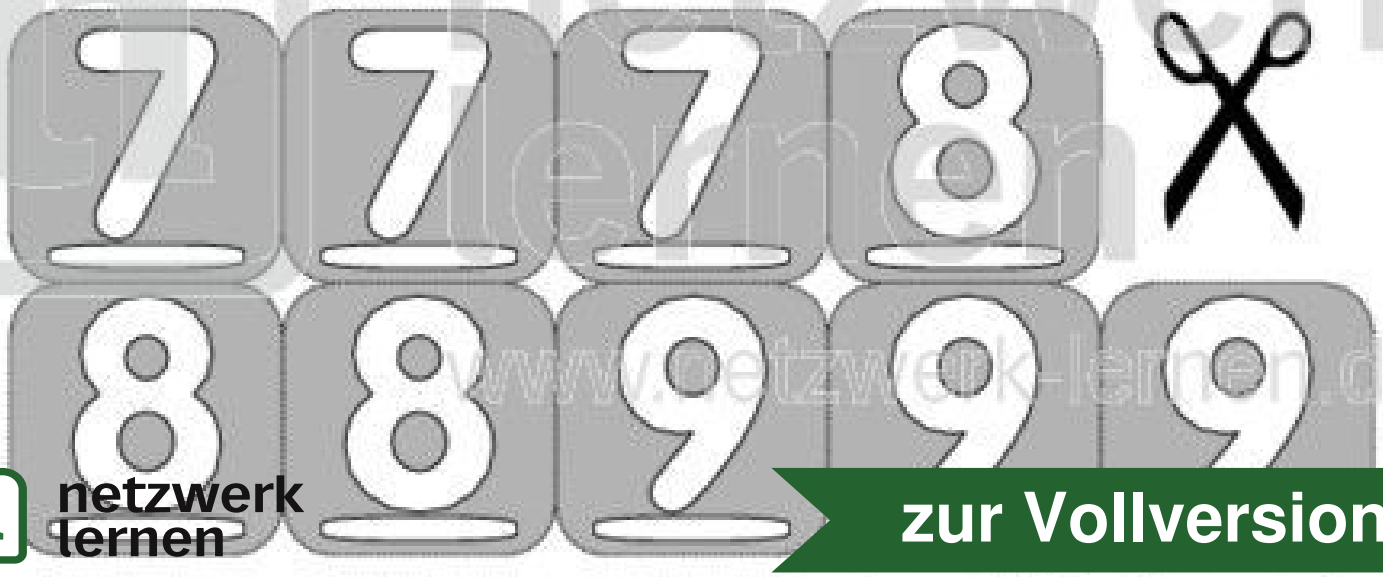

Schneide diese Zahlen sorgfältig aus und lege sie so auf den Rechenplan, dass die Summen der drei Zahlen die waagerecht, senkrecht und diagonal angegebenen Ergebnisse ergeben! Klebe dann die Zahlen auf die Felder und male sie farbig aus!

netzwerk lernen
zur Vollversion

Name: Klasse: Datum:

Rechenplan 9

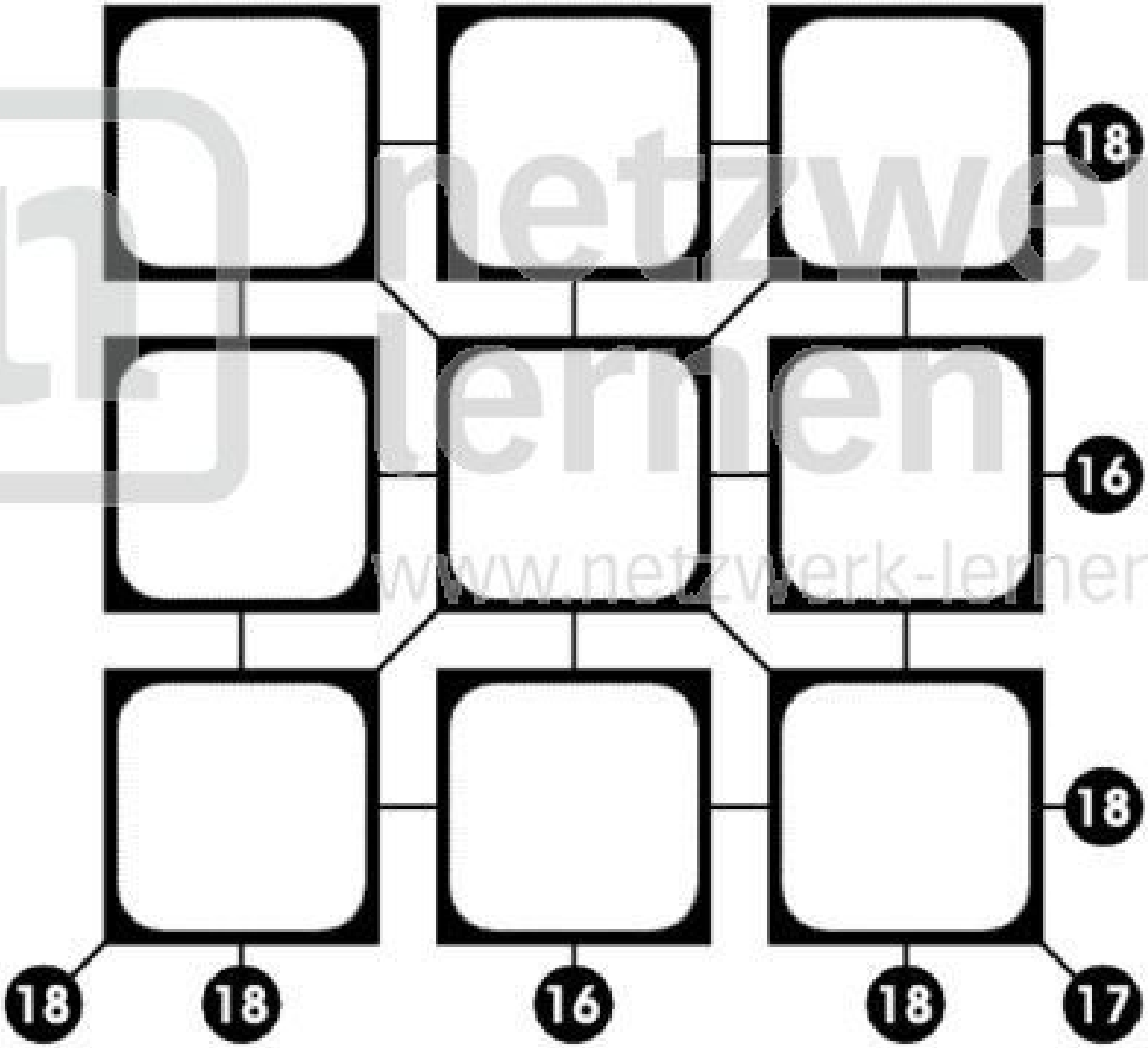

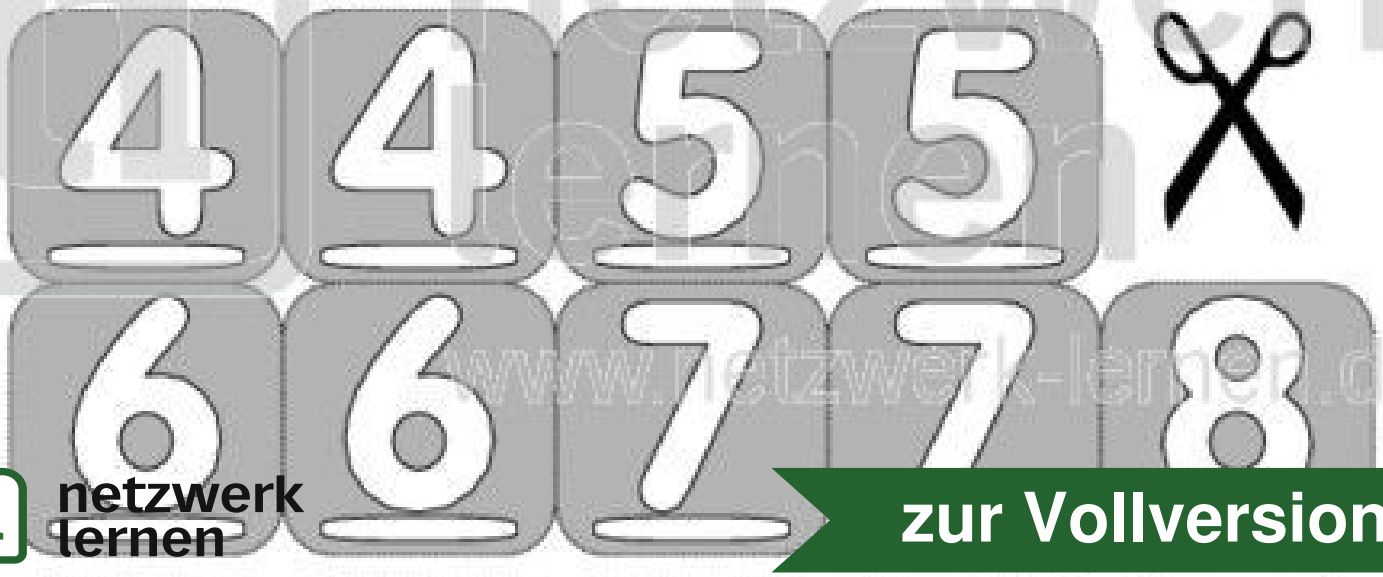

Schneide diese Zahlen sorgfältig aus und lege sie so auf den Rechenplan, dass die Summen der drei Zahlen die waagerecht, senkrecht und diagonal angegebenen Ergebnisse ergeben! Klebe dann die Zahlen auf die Felder und male sie farbig aus!

netzwerk lernen
www.netzwerk-lernen.de
netzwerk lernen
zur Vollversion

Name: Klasse: Datum:

Rechenplan 10

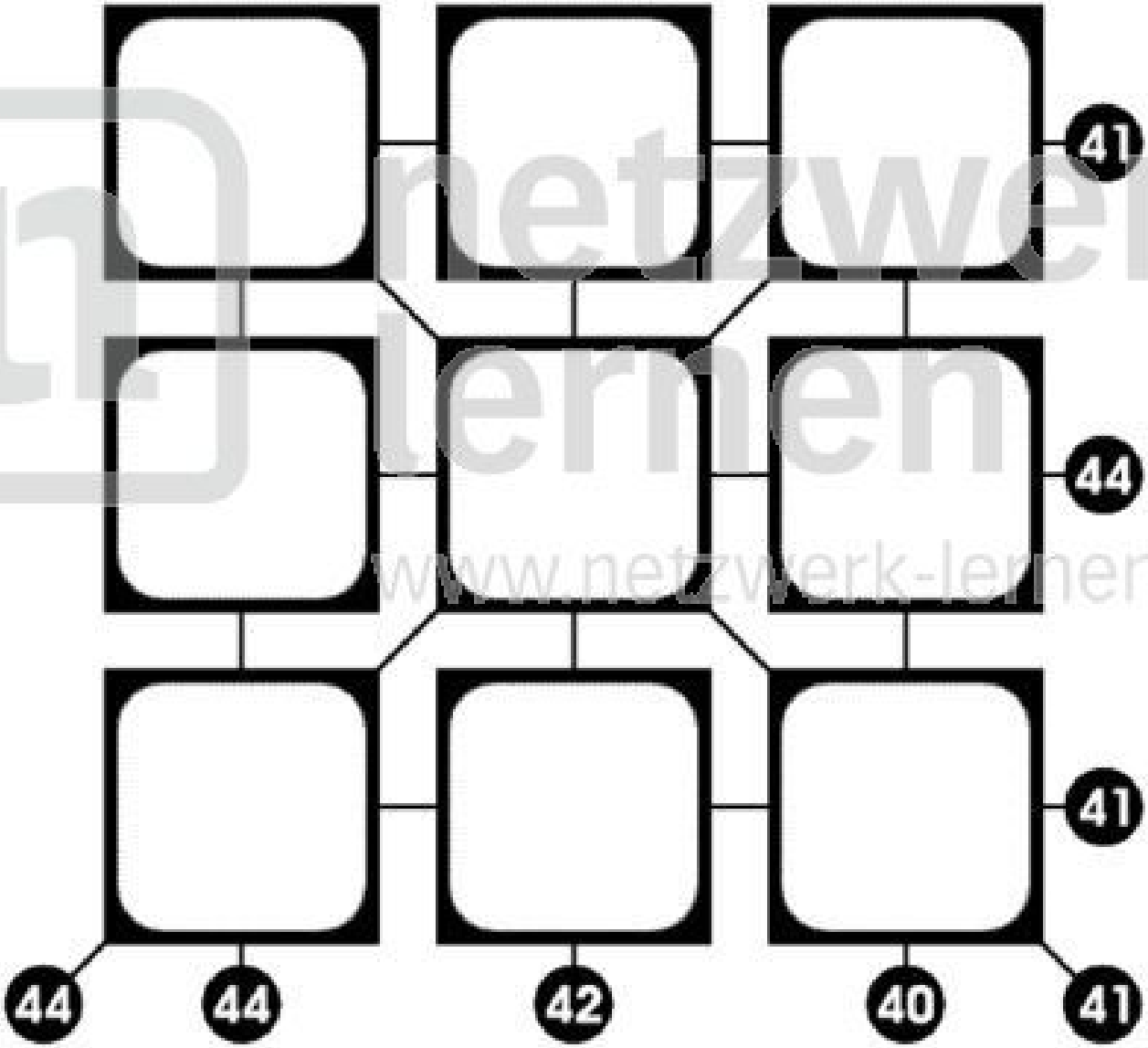

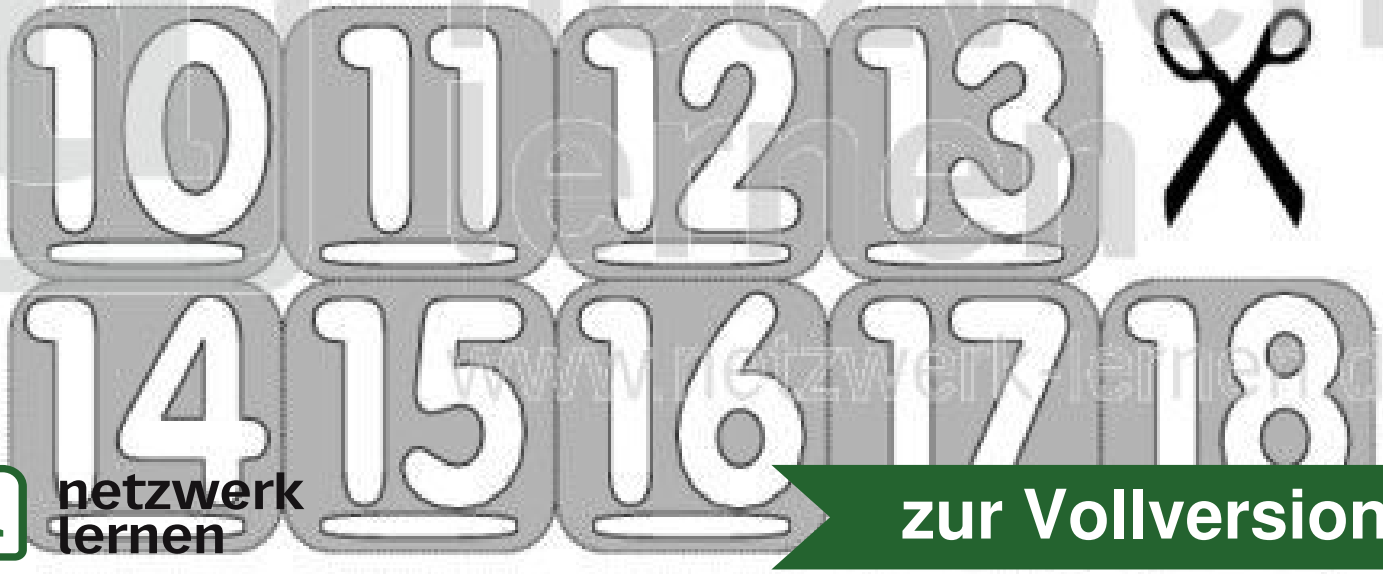

Schneide diese Zahlen sorgfältig aus und lege sie so auf den Rechenplan, dass die Summen der drei Zahlen die waagerecht, senkrecht und diagonal angegebenen Ergebnisse ergeben! Klebe dann die Zahlen auf die Felder und male sie farbig aus!

netzwerk lernen
www.netzwerk-lernen.de
netzwerk lernen
zur Vollversion