Arbeitsblatt zu Arbeitstransparent

Nr. 7013 Blattformen

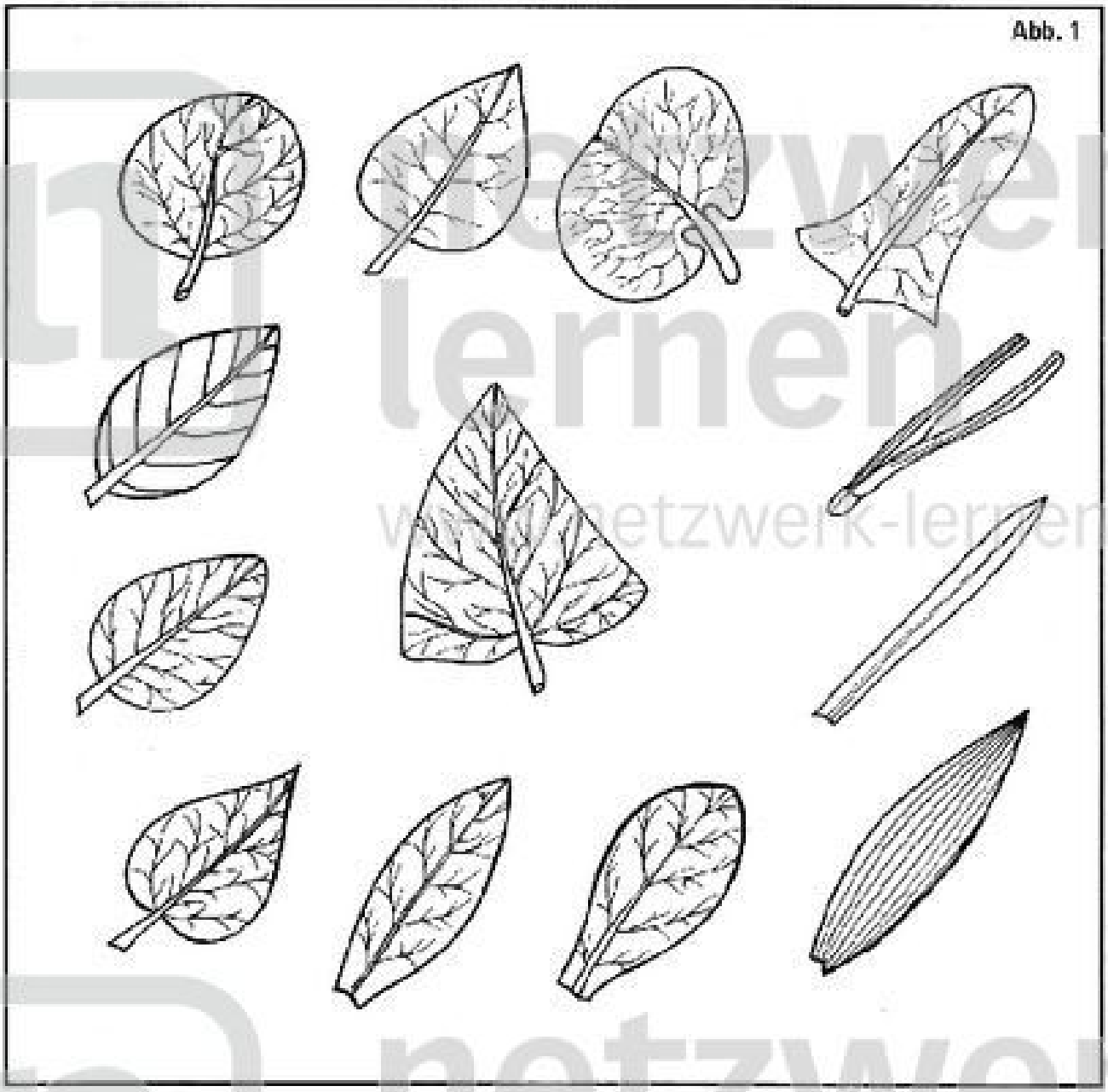

Arbeitsaufgaben:

1. Bezeichne die in Abbildung 1 dargestellten Blattformen!
2. Kennst du Pflanzen, die eine der abgebildeten Blattformen aufweisen? Nenne einige Beispiele! .....

.....

.....

.....

netzwerk lernen
www.netzwerk-lernen.de
zur Vollversion

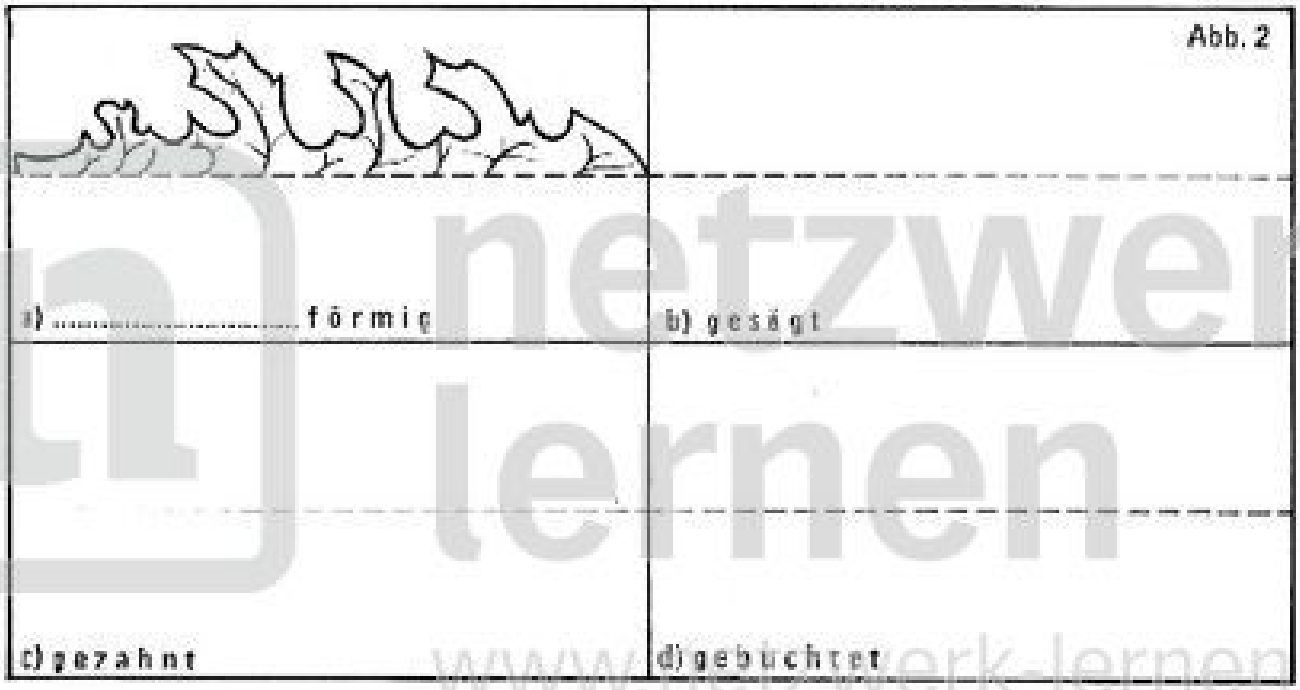

3. Setze die fehlende Bezeichnung in Abbildung 2a) ein! Zeichne die in den Abbildungen 2b) bis 2d) angegebenen Ränder ein! Kennst du Blätter mit den in Abbildung 2 wiedergegebenen Randformen? Versuche, je ein Beispiel zu nennen!

a) ..... b) .....

c) ..... d) .....

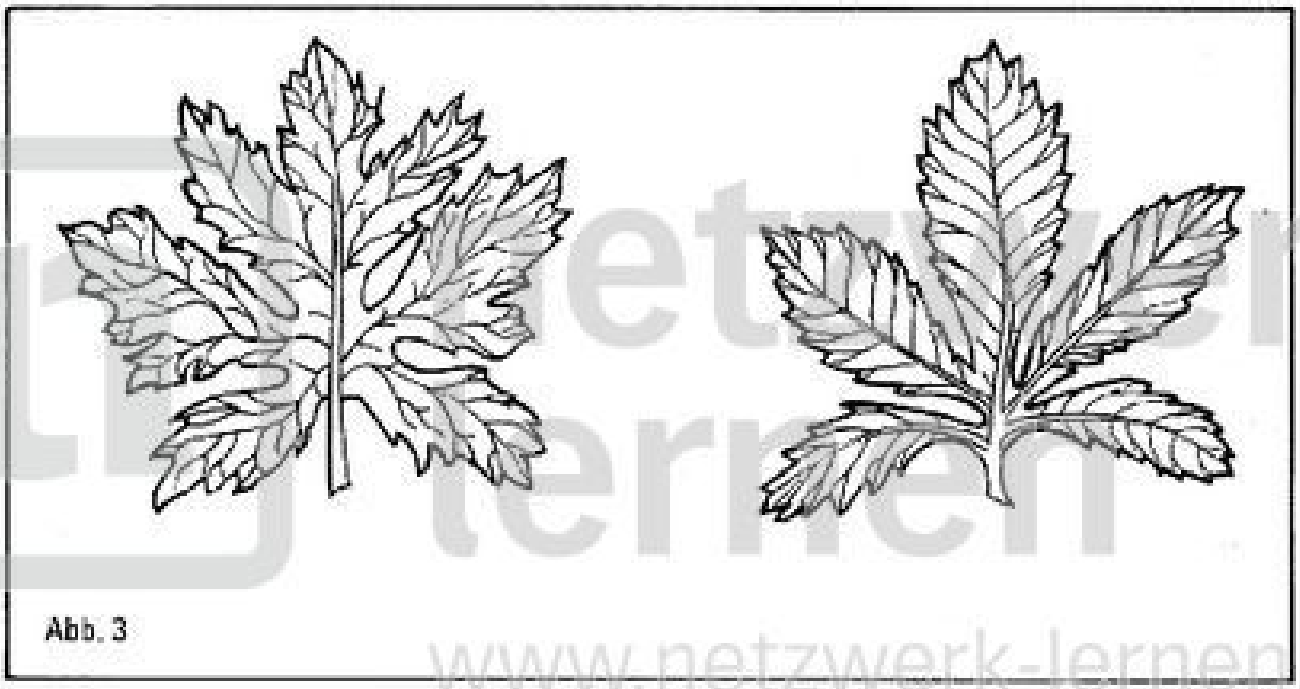

4. Schreibe zu den beiden geteilten Blättern in Abb. 3 die richtigen Bezeichnungen!

netzwerk lernen
www.netzwerk-lernen.de
netzwerk lernen
zur Vollversion

Arbeitsblatt zu Arbeitstransparent
Nr. 7014 Blattstellung

Arbeitsaufgaben:

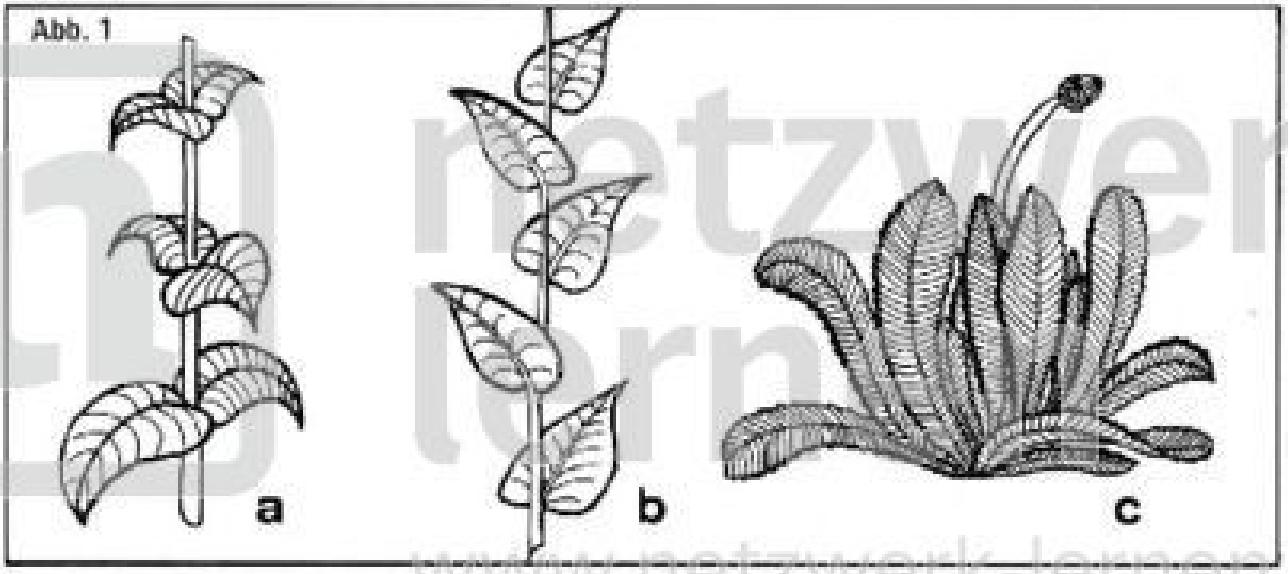

1. Welche Blattstellungsarten zeigt Abbildung 1?

   a) .....

   b) .....

   c) .....

2. Beschreibe die in Abbildung 1 dargestellten Blattstellungen in kurzen Zügen!

   a) .....

   b) .....

   c) .....

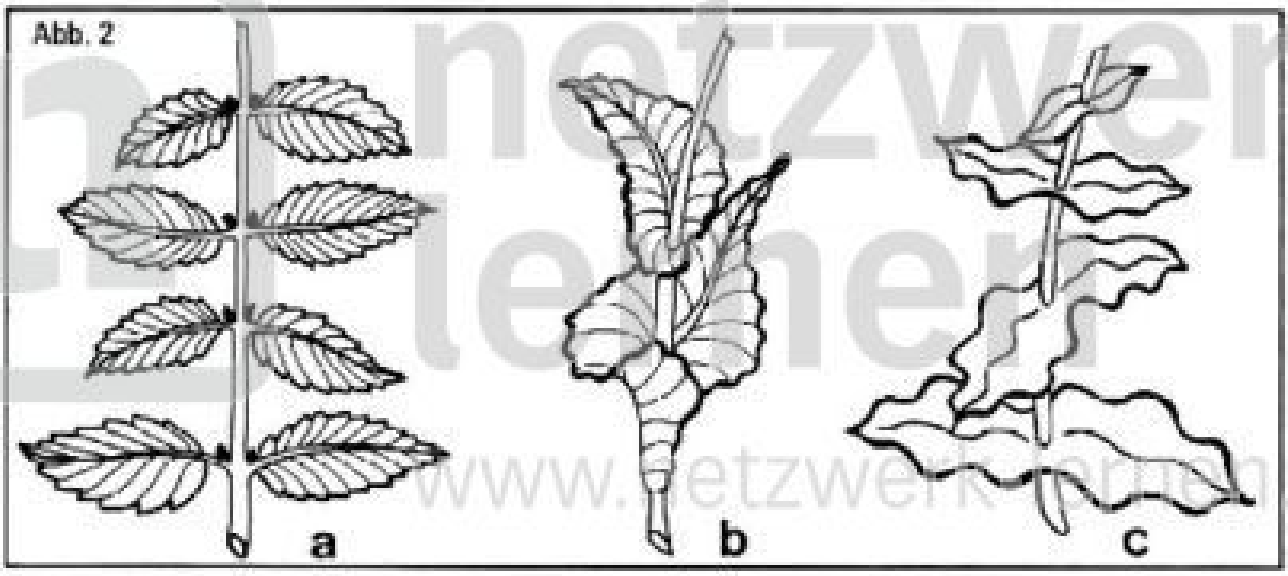

netzwerk lernen
www.netzwerk-lernen.de
netzwerk lernen
zur Vollversion

3. Welche Blattstellungsarten zeigt Abbildung 2 (umseitig)?

a) .....

b) .....

c) .....

4. Beschreibe kurz die in Abbildung 2 (umseitig) dargestellten Blattstellungen!

a) .....

b) .....

c) .....

Abb. 3

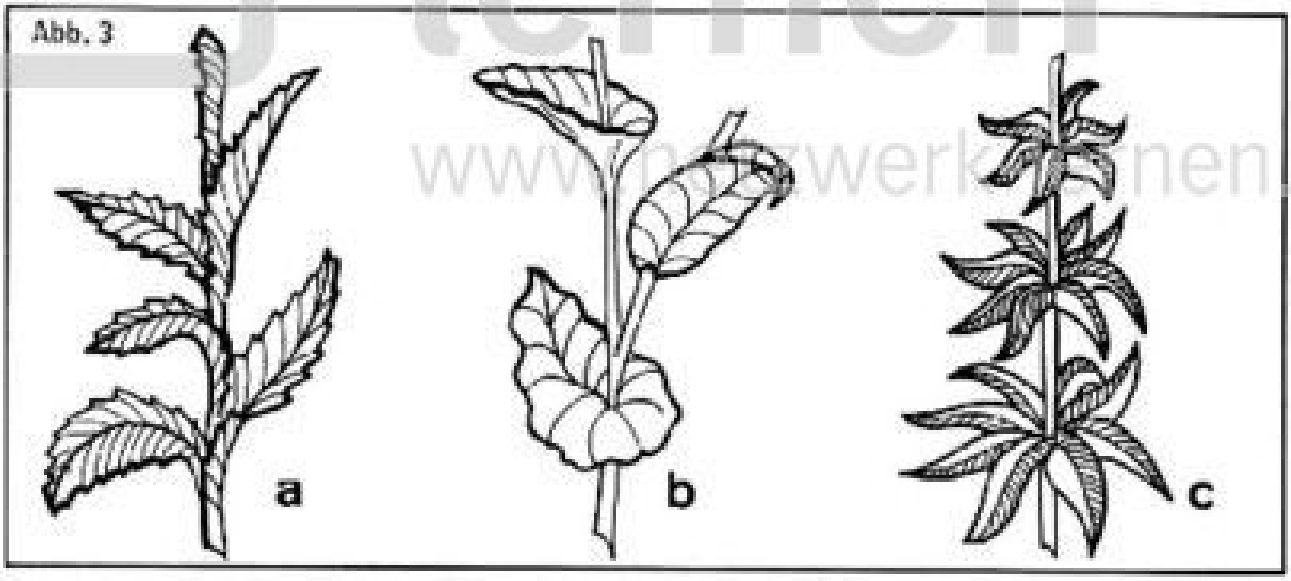

5. Welche Blattstellungsarten zeigt Abbildung 3?

a) .....

b) .....

c) .....

6. Beschreibe die in Abbildung 3 dargestellten Blattstellungen in kurzen Zügen!

a) .....

b) .....

c) .....

.....

Bewertung: .....

Begründung: .....

netzwerk lernen
www.netzwerk-lernen.de
zur Vollversion