Inhalt

Erläuterungen 4

Übersicht über die verschiedenen Teilbereiche

Muster zeichnen (mit Lösungen) 6

Spiegelbild (mit Lösungen) 23

Symmetrie und Netze (mit Lösungen) 40

Verkleinern und Vergrößern (mit Lösungen) 57

Zähle genau! (mit Lösungen) 74

VORSCHAU

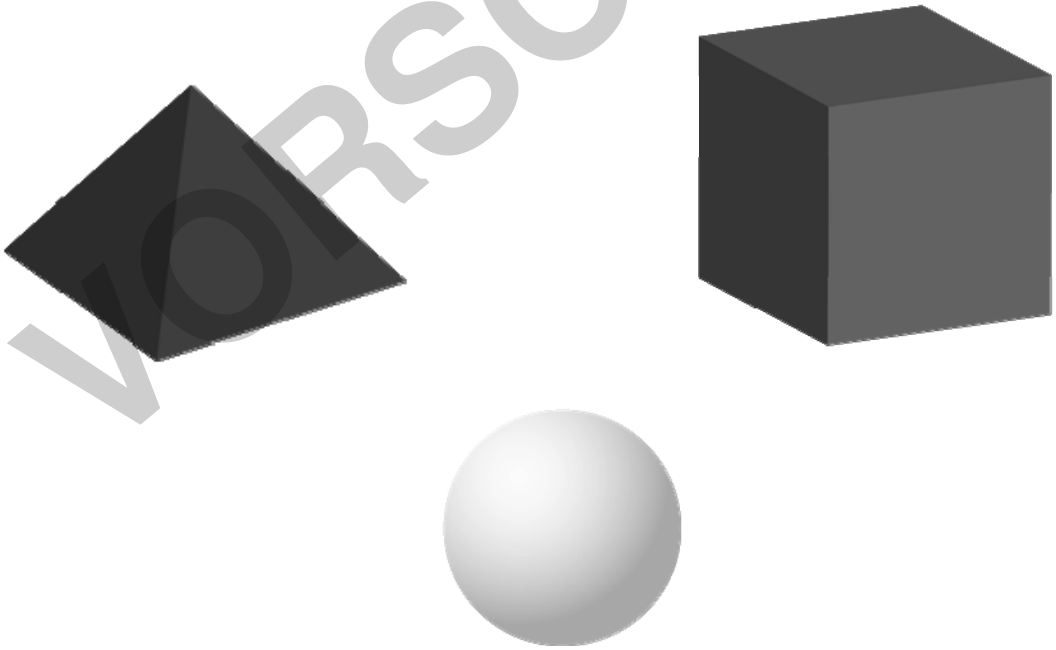

netzwerk lernen

zur Vollversion

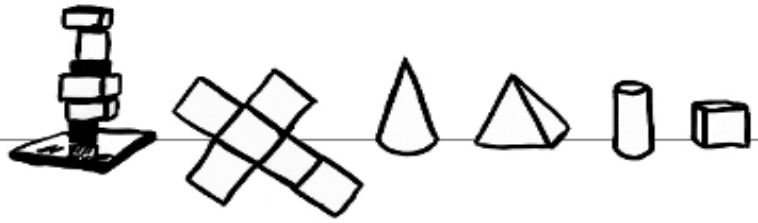

Spiegelbild Elefant

Zeichne das Spiegelbild! Nimm, wenn nötig, einen Spiegel als Hilfe zur Hand.

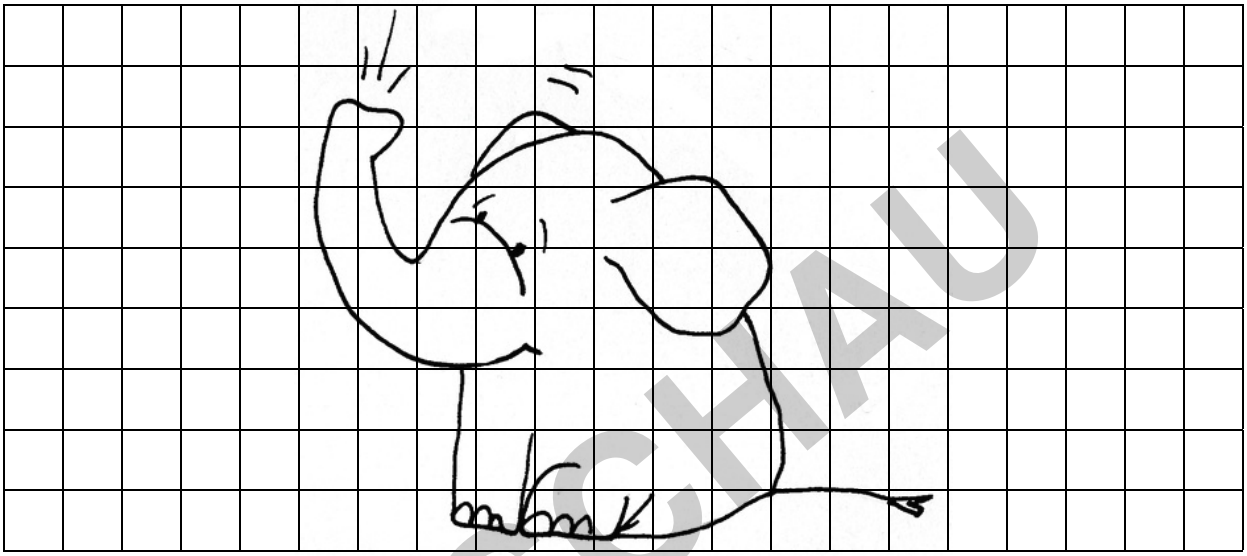

VORSCHAU

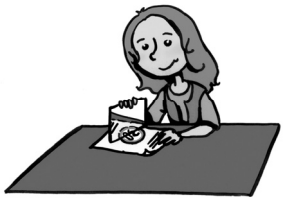

netzwerk lernen
© Lernbiene Verlag
www.lernbiene.de
zur Vollversion
Lernbiene

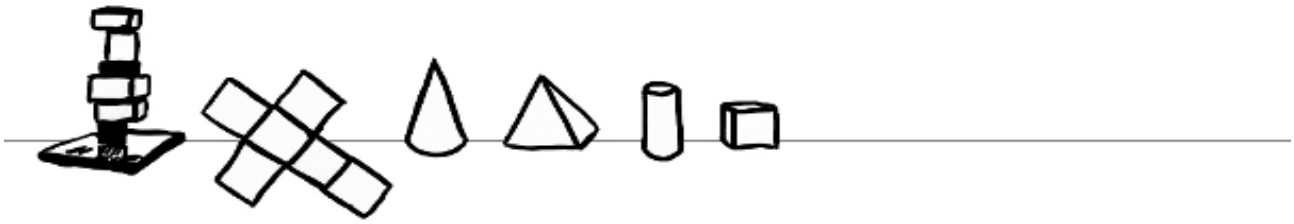

Symmetrie und Würfelnetze 1

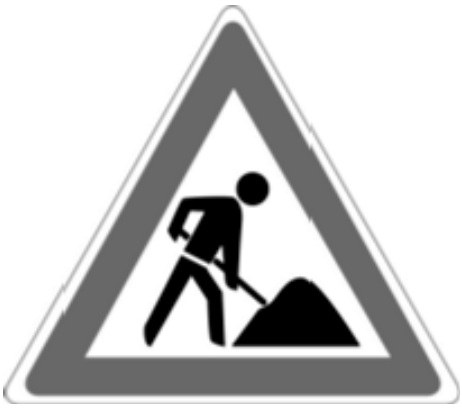

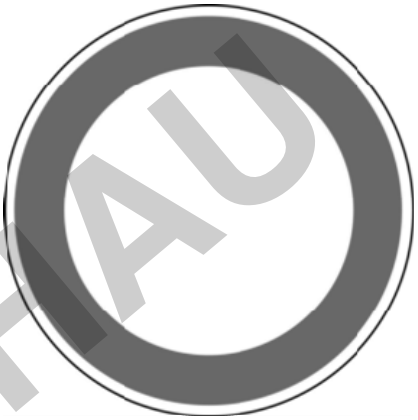

Bei welchen Verkehrszeichen findest du Symmetrieachsen? Zeichne sie ein!

VORSCHAU

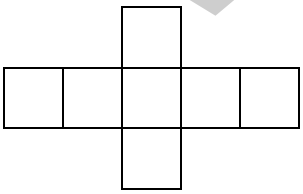

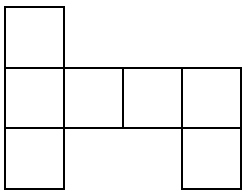

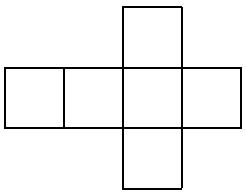

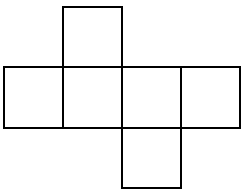

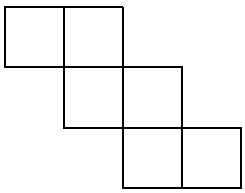

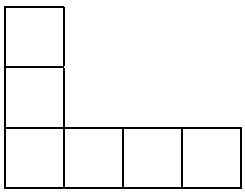

Aus welchen Würfelnetzen kannst du einen Würfel bauen? Umkreise die korrekten Netze!

netzwerk lernen
© Lernbiene Verlag
www.lernbiene.de
zur Vollversion
Lernbiene