Name

Datum

Wie viele sind es ungefähr?

Schätze, wie viele Dinge jeweils abgebildet sind. Kreuze an.

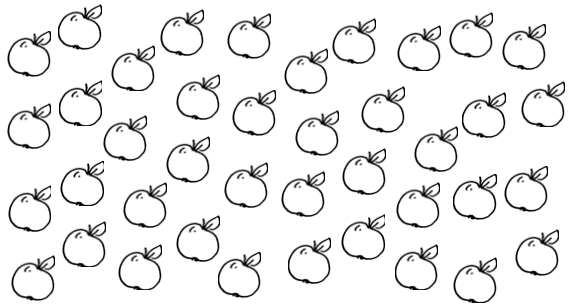

10 ☐ 40 ☐ 80 ☐

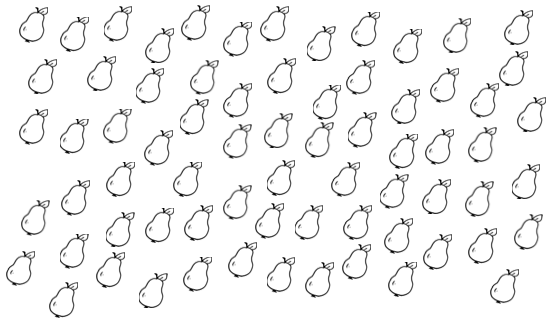

20 ☐ 40 ☐ 70 ☐

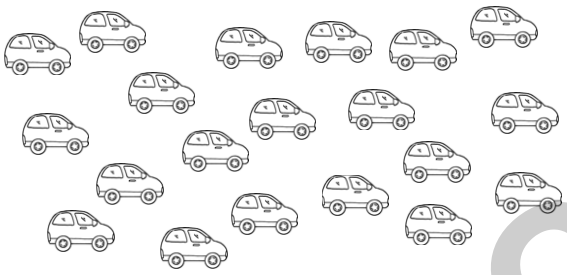

10 ☐ 20 ☐ 30 ☐

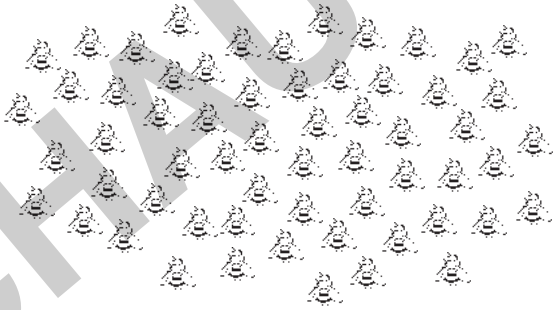

30 ☐ 60 ☐ 90 ☐

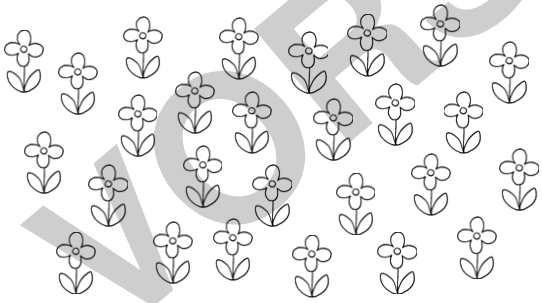

10 ☐ 30 ☐ 50 ☐

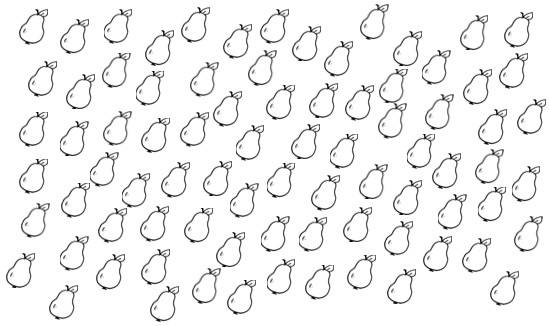

30 ☐ 50 ☐ 80 ☐

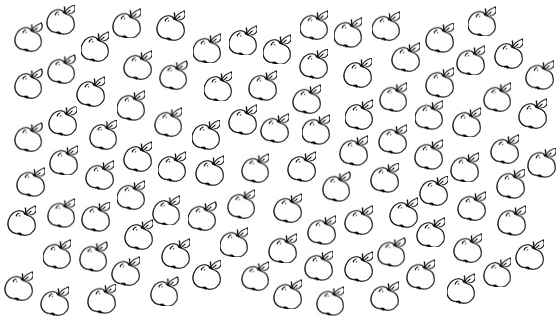

10 ☐ 50 ☐ 100 ☐

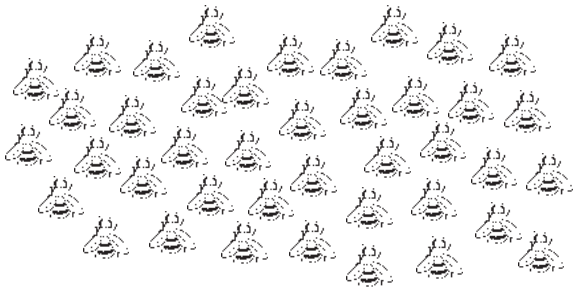

20 ☐ 40 ☐ 70 ☐

VORSCHAU

iel Sinner: Zählendes Rechnen überwinden – Zahlenraum bis 100
uer Verlag

netzwerk lernen

zur Vollversion

Name

Datum

Welche Zahl passt zu welcher Menge?

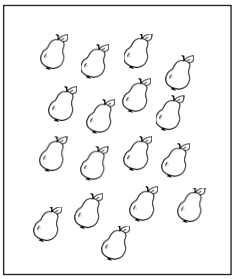

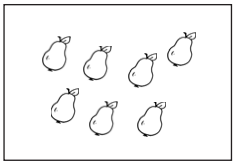

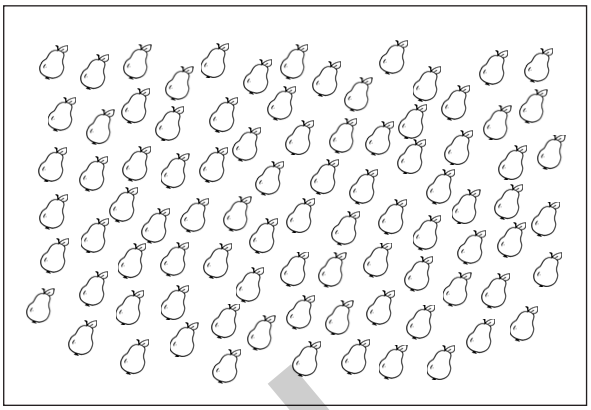

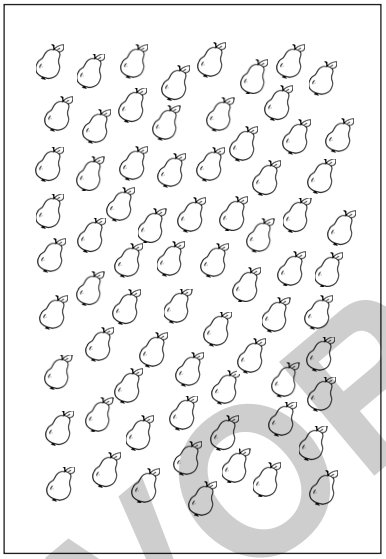

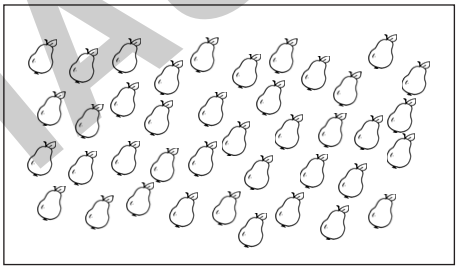

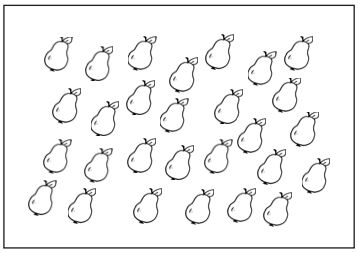

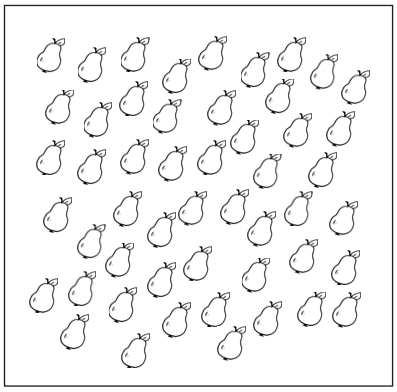

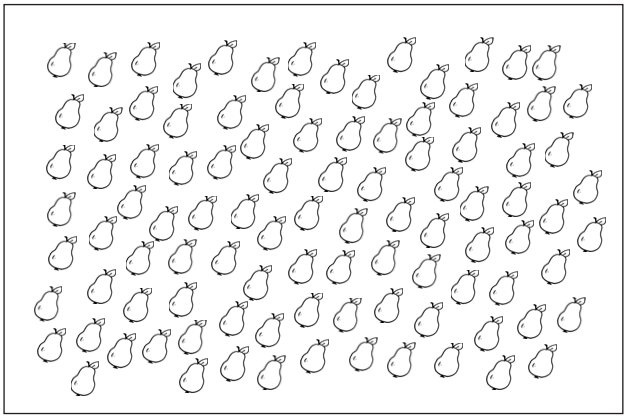

Verbinde die passenden Birnenkisten mit den Zahlen.

17

7

88

72

40

28

100

51

VORSCHAU

iel Sinner: Zählendes Rechnen überwinden – Zahlenraum bis 100
uer Verlag

netzwerk lernen
zur Vollversion

Name

Datum

Wie viele Äpfel sind es?

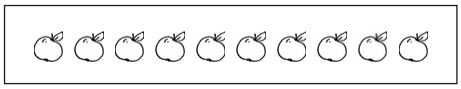

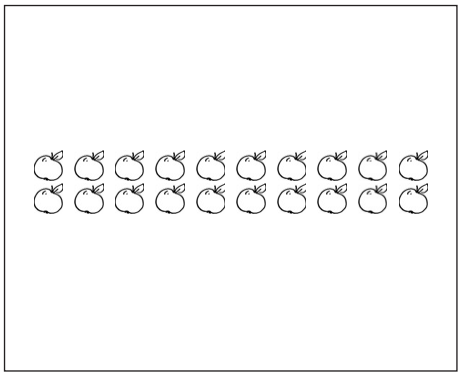

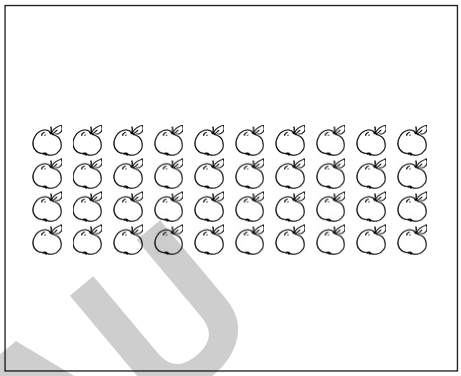

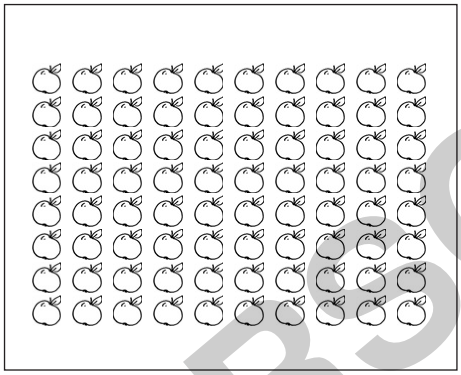

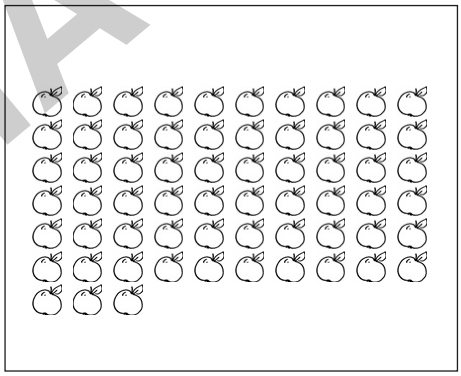

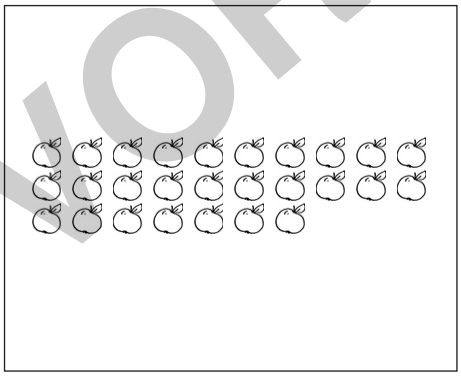

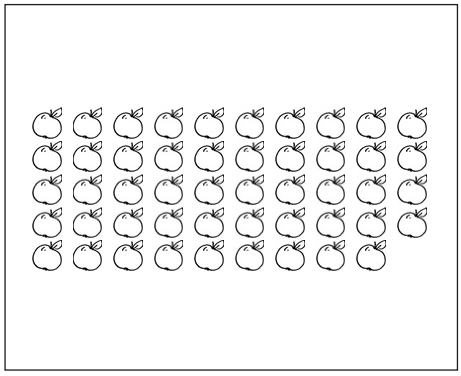

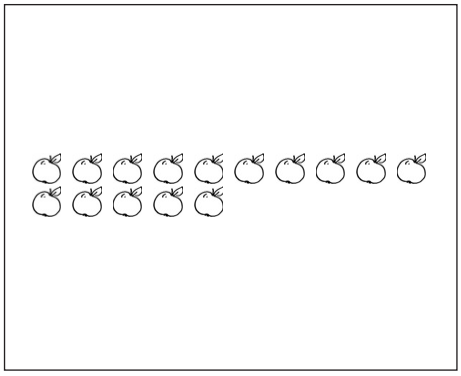

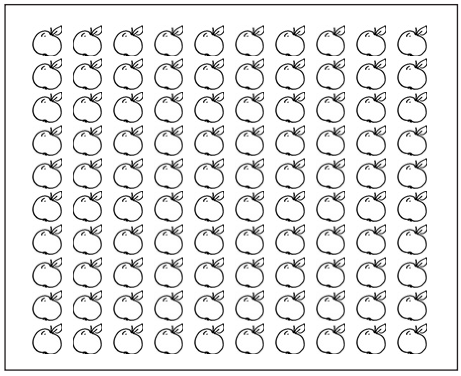

Schätze, wie viele Äpfel es sind. Die abgebildete Zehner-Kiste kann dir helfen.

10

VORSCHAU

iel Sinner: Zählendes Rechnen überwinden – Zahlenraum bis 100
uer Verlag

netzwerk lernen
zur Vollversion

Name

Datum

Eier verpacken III

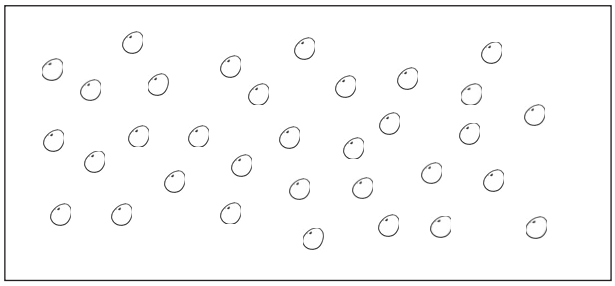

Immer 10 Eier gehören in einen Karton. Kreise immer 10 Eier ein. Wie viele Eierkartons kannst du füllen? Und wie viele Eier bleiben noch übrig?

Es sind ___ Eierkartons.

___ Eier bleiben übrig.

Das sind insgesamt ___ Eier.

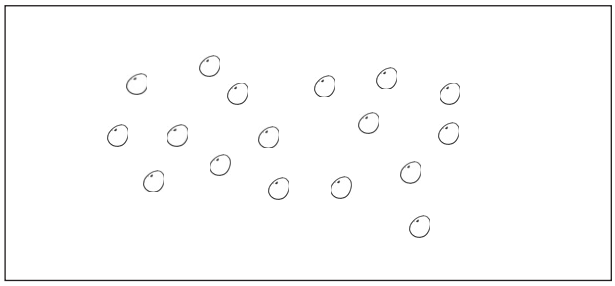

Es sind ___ Eierkartons.

___ Eier bleiben übrig.

Das sind insgesamt ___ Eier.

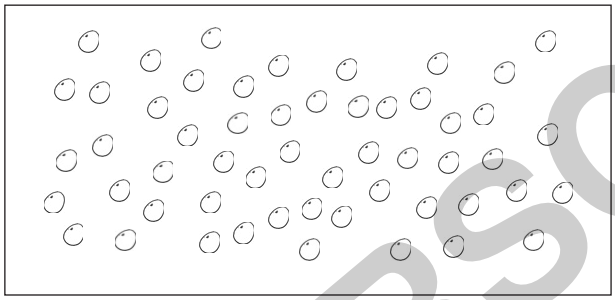

Es sind ___ Eierkartons.

___ Eier bleiben übrig.

Das sind insgesamt ___ Eier.

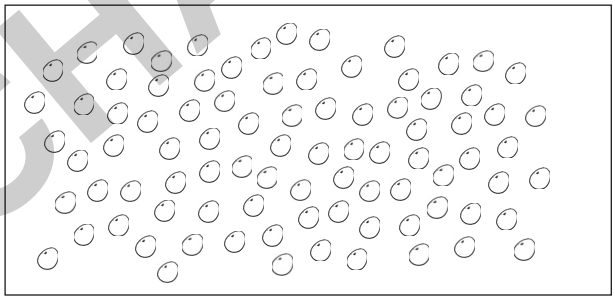

Es sind ___ Eierkartons.

___ Eier bleiben übrig.

Das sind insgesamt ___ Eier.

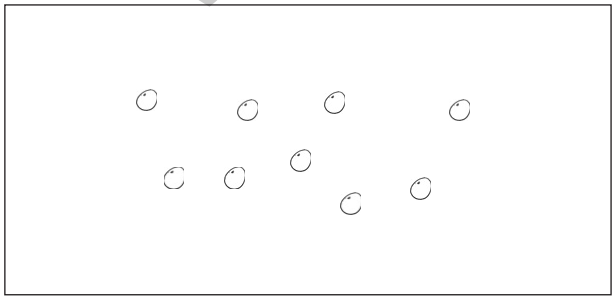

Es sind ___ Eierkartons.

___ Eier bleiben übrig.

Das sind insgesamt ___ Eier.

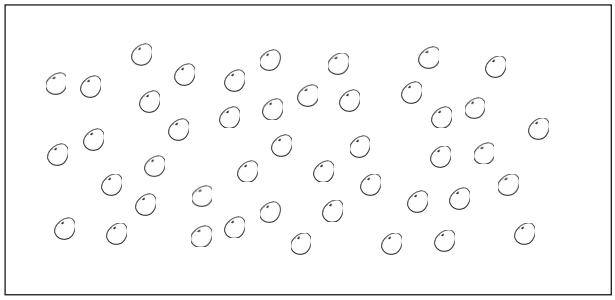

Es sind ___ Eierkartons.

___ Eier bleiben übrig.

Das sind insgesamt ___ Eier.

VORSCHAU

iel Sinner: Zählendes Rechnen überwinden – Zahlenraum bis 100
uer Verlag

netzwerk lernen

zur Vollversion