Bernhard Storch

KURS HEFT aus den

VielfachTests

Mathematik im Team individuell lernen

Ähnlichkeit & Strahlensatz

VORSCHAU

14 Arbeitsblätter mit Lerntagebuch-Vorlage und Links zu ausgewählten Lernvideos

für individuelle Lernwege und Lerntempi, zeitnahe Selbstkontrolle und -einschätzung, schnelle Diagnose und effektive Beratung beim Lernen, Üben und Wiederholen

Home+School-Office

im flipped classroom, Online- und Präsenz-Unterricht

Die Vollversion enthält zum selben Thema enthalten

netzwerk lernen

zur Vollversion

Ähnlichkeit & Strahlensatz

Lerntagebuch für:

ViT	A1	A2	A3	A4	A5	A6	A7	A8	A9	A10	A11	A12	A13	A14	A15	A16	A17	A18	A19	A20
Ah 01 **Streckung**															zufriedenstellend - erfolgreich - sehr erfolgreich					
Ah 02 **Ähnlichkeit**															zufriedenstellend - erfolgreich - sehr erfolgreich					
Ah 03 **Textaufgaben**															zufriedenstellend - erfolgreich - sehr erfolgreich					
Ah 04 **Strahlensatz**															zufriedenstellend - erfolgreich - sehr erfolgreich					
Ah 05 **Anwendungen**															zufriedenstellend - erfolgreich - sehr erfolgreich					
Ah 06 **Abschluss-Test**															zufriedenstellend - erfolgreich - sehr erfolgreich					

VORSCHAU

Auf dieser Seite kannst du z.B. mit Haken markieren, welche Aufgaben un
Bei Unsicherheiten kannst du um weitere Arbeitsblätter aus den **Vielfa**

netzwerk lernen

zur Vollversion

Individuelles Lernen mit dem Kursheft

Einführung ohne LehrerIn?

Einige Arbeitsblätter des Kursheftes enthalten zur Einführung in ein neues Thema Aufgaben mit kurzer **Anleitung** oder weisen mit Web-Adresse und **QR-Code** auf Lern-Videos hin, die auf einem PC, Smartphone oder Tablet - evtl. unter Zuhilfenahme eines Kopfhörers - angeschaut werden können. Auch wenn diese Hilfen als Einführung in ein neues Thema nicht genügen, können sie doch zusammen mit dem Schulbuch SchülerInnen beispielsweise dann unterstützen, wenn sie eine Einführung versäumt haben oder wenn sie selbstständig mit einem neuen Thema beginnen.

Lernweg selbst gewählt?

Wenn Sie Ihren SchülerInnen alle Ihnen wichtigen Arbeitsblätter des Kursheftes gleichzeitig geben, erleichtern Sie ein Lernen in unterschiedlichen Geschwindigkeiten. Während gründliche und vorsichtige SchülerInnen die Arbeitsblätter in der Reihenfolge ihrer **Nummerierung** bearbeiten werden, können schnellere SchülerInnen vielleicht mit einem Arbeitsblatt höherer Nummer beginnen und greifen nur bei fehlenden Voraussetzungen auf eines mit niedrigerer Nummer zurück, das unten auf dem Lösungsstreifen als **Grundlage** genannt ist.

Individuell im Team arbeiten?

Wenn Sie Arbeitsgruppen mit unterschiedlich schnellen SchülerInnen bilden (lassen), haben die schnelleren Zeit, die langsameren zu unterstützen. Dies werden sie auch tun, wenn sie erkennen, dass sie selbst davon profitieren. Für ein Lernen auf **unterschiedlichen Niveaus** sollten die SchülerInnen wissen, welche Tests sie für welches Ziel bearbeiten müssen.

Beratung mit Lerntagebuch?

Auch wenn der **Notenschlüssel** bei vorbereitenden Tests kein verlässlicher Maßstab ist, hilft er doch zusammen mit den **Punkten** und dem **Lösungsstreifen** bei der Einschätzung der eigenen Leistung. Werden danach bei Bedarf die Ergebnisse in einem **Lerntagebuch** festgehalten, erleichtert dies eine **schnelle Diagnose und effektive Beratung** durch LehrerInnen oder HelferInnen - auch im invertierten und im Online-Unterricht. Dazu bietet das Kursbuch wahlweise eine Übersicht, in der gute SchülerInnen (freiwillig?) evtl. unter Verwendung der **Smileys** sehr schnell ihre Arbeit dokumentieren können, und eine oder zwei detailliertere Tagebuchseite(n) für eine gründlichere Dokumentation.

LernKartei mit Zusatzaufgaben?

Noch mehr Übungsmaterial bieten die VielfachTests (*ViT*s) zum selben Thema. Die dort enthaltenen **Zusatzaufgaben** können Sie z.B. (foliert?) im Arbeitsraum bereitstellen, um SchülerInnen bei Schwierigkeiten mit einem bestimmten Aufgabentyp weitere Varianten dieser Aufgabe geben zu können.

Darüber hinaus können Sie mit jeweils 50 Tests ähnlichen Inhaltes zum selben Thema z.B. **Parallelklassen, Nachzüglern, Gruppen** oder sogar allen SchülerInnen einer Klasse (!) unterschiedliche Aufgaben mit gleicher Schwierigkeit geben. Lesen Sie auf der folgenden Seite, wie dies SchülerInnen und LehrerInnen nutzen kann.

VORSCHAU

netzwerk lernen

zur Vollversion

Fit mit *ViT* - VielfachTests

Lernen von Inhalten und Strukturen statt Antworten!

Wenn die SchülerInnen z.B. nach ersten gemeinsamen Aufgaben aus dem Kursheft verschiedene *ViT*s mit unterschiedlichen, aber in Problemstellung und Schwierigkeit ähnlichen Aufgaben erhalten, sind sie verstärkt selbst gefordert. Einfaches Abschreiben ist nicht möglich. Diskussionen mit den Nachbarn werden sich eher mit der gemeinsamen Struktur der Aufgaben befassen statt nur mit den Lösungen. Die Richtigkeit der Lösungen kann leicht anhand der Lösungsstreifen überprüft werden.

Üben mit Selbstkontrolle bis es klappt!

Fleißige oder/und schlechte SchülerInnen können ihren *ViT* mit Mitschülern tauschen. So haben sie die Möglichkeit, Aufgaben gleicher Struktur mehrfach mit anderen Inhalten zu bearbeiten. Ebenso kann der Lehrer einem Schüler mehrere *ViT*s zum gleichen Thema geben, wenn er oder der Schüler dies für sinnvoll hält. Lösungsstreifen, Punkte und Notenschlüssel helfen bei der Einschätzung der eigenen Leistung. Zusammen mit den Emoticons am unteren Rand erleichtern sie auch eine sinnvolle Kontrolle durch MitschülerInnen.

Testen ohne Stress!

Die SchülerInnen erhalten *ViT*s ohne die zuvor abgeschnittenen Lösungsstreifen. Erst wenn der Test bearbeitet ist, können sie den Lösungsstreifen beim Lehrer einsehen und so ihre Leistung mit dem Notenschlüssel am linken Rand relativ sicher selbst beurteilen. Evtl. kann der Lehrer den SchülerInnen die Möglichkeit geben, den Test unmittelbar nach Einsicht in den Lösungsstreifen auf eigenen Wunsch zur Benotung abzugeben. Andernfalls können die Aufgaben anhand des Lösungsstreifens nochmals überarbeitet werden. Eine Note gibt es in diesem Fall nicht.

Bewerten schneller und ohne Abschreib-Gefahr!

Für die abschließende Leistungsmessung erhalten die SchülerInnen wieder verschiedene *ViT*s ohne die zuvor abgeschnittenen Lösungsstreifen. Die Aufgaben der Tests sind von der Struktur her bekannt, das schafft Sicherheit. Da Abschreiben kaum ein Thema ist, konzentrieren sich die SchülerInnen stärker auf ihre eigentliche Aufgabe. Der Lehrer hat die Lösungsstreifen in der Reihenfolge ihrer Code-Nummern zusammengeheftet, und kann so jede Arbeit trotz unterschiedlicher Ergebnisse leicht korrigieren. Grüne Punkte über den Aufgaben und der Notenschlüssel am linken Rand vereinfachen die Bewertung und machen sie gleichzeitig transparent. Wenn keiner der Nachbarn die selben Aufgaben bearbeitet, ist die Wahrscheinlichkeit sehr gering, dass ein fehlerhafter Rechenweg auf wundersame Weise zu einem richtigen Ergebnis führt. Deshalb genügt bei richtigem Ergebnis ein kurzer Blick auf den Rechenweg. Was die Korrektur deutlich vereinfacht! Mit der korrigierten Arbeit erhalten die SchülerInnen den Lösungsstreifen.

Benoten nach individuellem Zeitplan?

Für die Leistungsmessung können den SchülerInnen z.B. besondere Stunden angeboten werden, in denen sie unter Aufsicht *ViT*s ohne Lösungsstreifen bearbeiten, die ihrem Lernfortschritt entsprechen. Wenn SchülerInnen ohnehin unterschiedliche Aufgaben bearbeiten, ist es sogar machbar, dass in der Klasse gleichzeitig Arbeitsblätter zum Lernen, zum Üben und für die Leistungsmessung bearbeitet werden. Eine solche Vorgehensweise kann ein Lernen in unterschiedlichen Geschwindigkeiten oder/und Niveaus wirkungsvoll unte

VORSCHAU

netzwerk lernen

zur Vollversion

Was ist sinnvoll? Was ist umsetzbar?

Gleich alte Kinder lernen beim **gleichen** Lehrer mit den **gleichen** Lehrmitteln, um im **gleichen** Tempo das **gleiche** Ziel zur **gleichen** Zeit **gleich** gut zu erreichen.	**Unterschiedliche** Kinder lernen mit **unterschiedlichen** Materialien auf **unterschiedlichen** Wegen an **unterschiedlichen** Orten zu **unterschiedlichen** Zeiten in **unterschiedlichen** Geschwindigkeiten und mit **unterschiedlichen** Zielen.

Links zu Lernvideos
individuelle Lerntempi

Material-Übersicht
Ordnungssystem
Zusatzaufgaben
individuelle Lernwege

umfaltbare Lösungen
Punktewertung
Notenschlüssel
Emoticons
leichte Selbstkontrolle

schnelles Lerntagebuch
detailliertes Lerntagebuch
individuelle Beratung

viele ähnliche Tests
kein Abschreiben

abschneidbare Lösungen
schnelle Korrektur

Ein VielfachTest-Paket enthält von jedem auf der Titelseite aufgeführten Arbeitsblatt / Test je 50 ähnliche Exemplare, sowie einige Seiten mit ergänzenden Zusatzaufgaben und zwei Seiten zum Führen unterschiedlich detaillierter Lerntagebücher.

Wozu wollen Sie dieses Material nutzen?

Leistung messen ☐
Wählen Sie die dazu notwendigen Tests aus und drucken Sie davon unterschiedliche Varianten für mehrere Termine, Gruppen, Klassen oder/und Jahrgänge

Eine zweite Chance geben ☐
Geben Sie SchülerInnen nach einer Krankheit oder Misserfolgen einzelne Tests und bieten Sie ihnen danach einen neuen Termin für eine Leistungsmessung an.

Abschreiben minimieren ☐
Drucken Sie von jedem Test am besten so viele Varianten, dass jede(r) Schüler(in) einen anderen VielfachTest bekommt.

☐ **Individuelle Lernwege gestatten**
Stellen Sie Ihren SchülerInnen ausgewählte Seiten des Kursheftes zur Verfügung und legen Sie weitere Tests z.B. im Arbeitsraum (foliert?) bereit. Besprechen Sie bei Bedarf mit den SchülerInnen den beschrittenen und geplanten Weg anhand ihres Lerntagebuches.

☐ **Unterschiedliche Lerntempi akzeptieren**
Bieten Sie mehrere Termine für Leistungsmessungen an oder/und geben Sie im Unterricht SchülerInnen auf Wunsch Tests ohne den abgeschnittenen Lösungsstreifen.

☐ **Verschiedene Lernziele anbieten**
Klären Sie, welche (Abschluss-)Tests dem Erreichen und der Überprüfung der gewünschten Lernziele dienen, und geben Sie Ihren SchülerInnen eine entsprechende Übersicht.

Ihre Entscheidung: Welche Seiten geben Sie wann welchen SchülerInnen? Welche Seiten halten Sie für die SchülerInnen auf welche Weise wo bereit? Was machen Sie verpflichtend? Was empfehlen Sie wann und wem? Präsenz-Unterricht - invertierter Unterricht - Online-Unterricht? Oder ein Mix?

Lizenz: Mit dem Kauf dieses Paketes erwerben Sie die Erlaubnis, die Dateien auf einem Rechner zu speichern, Sicherheitskopien anzulegen, alle Dokumente für Ihren Unterricht zu drucken und den SchülerInnen das Kursheft mit der Code-Nr. 01 auch digital bereitzustellen. Weiter gehende Lizenzen auf Anfrage.

p.s.: Alle VielfachTests wurden erstellt mit RAGTIME EDUtools.

VORSCHAU

netzwerk lernen

zur Vollversion

Ah01 **Zentrische Streckung** Code Nr. 1 Ah01

Name, Klasse: Datum: Nr. 1

Punkte	Note
11,00	**1,0**
	1,1
	1,2
10,50	1,3
	1,4
	1,5
10,00	1,6
	1,7
	1,8
9,50	1,9
	2,0
9,00	2,1
	2,2
	2,3
8,50	2,4
	2,5
	2,6
8,00	2,7
	2,8
	2,9
7,50	**3,0**
	3,1
7,00	3,2
	3,3
	3,4
6,50	3,5
	3,6
	3,7
6,00	3,8
	3,9
5,50	**4,0**
	4,1
	4,2
5,00	4,3
	4,4
	4,5
4,50	4,6
	4,7
	4,8
4,00	4,9
	5,0
3,50	5,1
	5,2
	5,3
3,00	5,4
	5,5
	5,6
2,50	5,7
	5,8
	5,9
2,00	**6,0**

1.) INFO https://www.youtube.com/watch?v=UIThSUGGlW4 A 1

2.)

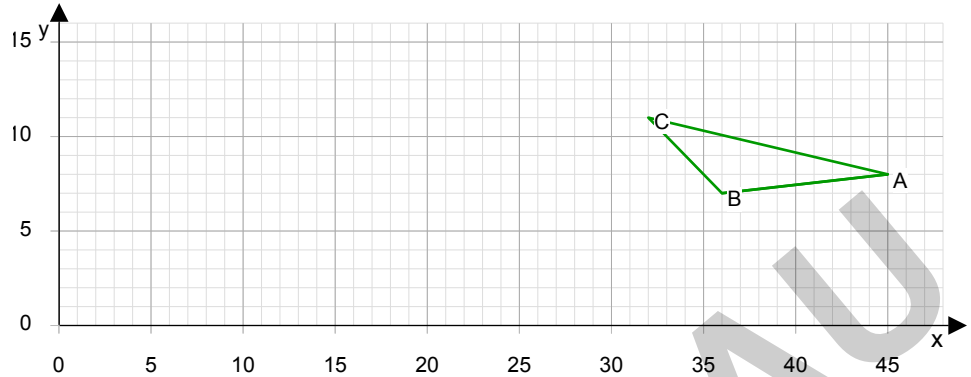

•• A 2

Zeichne das Bild des Dreieckes ABC bei einer Streckung mit Streckfaktor k = 3 von A als Zentrum. Wo liegt der Punkt B´? B´(;)

Zeichnung B´(18;5)

3.) ••• A 3

a) Eine Strecke a = 8 cm wird mit k = 7 gestreckt.
Wie lang ist ihr Bild a´? _____ 56cm

b) Eine Strecke b = 60 cm wird mit k = 0,7 gestreckt.
Wie lang ist ihr Bild b´? _____ 42cm

c) Eine Strecke c = 72 cm wird mit k = $\frac{6}{36}$ gestreckt.
Wie lang ist ihr Bild c´? _____ 12cm

4.) ••• A 4

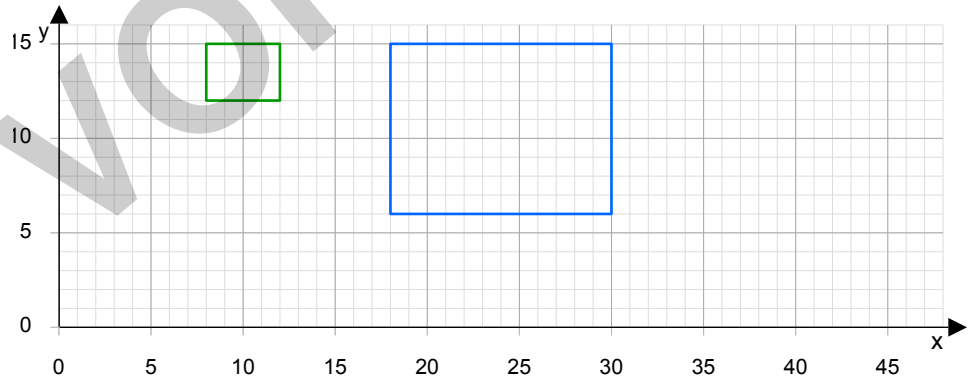

a) Mit welchem Faktor k wurde das kleine Viereck gestreckt? k = k=3

b) Wie stark wird dabei die Fläche vergrößert? -fach 9-fach

c) Ermittle (zeichnerisch?) das Zentrum Z der Streckung. Z(;) Z(3;15)

5.) ••• A 5

Ein geplantes Haus hat folgende Maße :
Grundfläche A = 100 m² Firsthöhe h = 9 m umbauter Raum V = 600 m³
Ein Modell dazu im Maßstab 1: 25 hat folgende Größen:

1 600 cm²
36,0 cm
38 400 cm³

A_M = h_M = V_M =

VORSCHAU

© 2021 Bernhard Stern mit Rechnerwerkzeugen

netzwerk lernen

zur Vollversion

Ah05 **Anwendungen des Strahlensatzes** Code Nr. 1 Ah05

Name, Klasse: Datum: Nr. 1

Punkte	Note
20,00	**1,0**
	1,1
19,50	1,2
19,00	1,3
	1,4
18,50	1,5
18,00	1,6
	1,7
17,50	1,8
17,00	1,9
	2,0
16,50	2,1
16,00	2,2
	2,3
15,50	2,4
15,00	2,5
	2,6
14,50	2,7
14,00	2,8
	2,9
13,50	**3,0**
13,00	3,1
	3,2
12,50	3,3
12,00	3,4
	3,5
11,50	3,6
11,00	3,7
	3,8
10,50	3,9
10,00	**4,0**
	4,1
9,50	4,2
9,00	4,3
	4,4
8,50	4,5
8,00	4,6
	4,7
7,50	4,8
7,00	4,9
	5,0
6,50	5,1
6,00	5,2
	5,3
5,50	5,4
5,00	5,5
	5,6
4,50	5,7
4,00	5,8
	5,9
3,50	**6,0**

1.) ●●● A 1

Ein 1,68 m großer Mensch wirft einen 3,2 m langen Schatten.
Wie hoch ist ein Turm, der zur gleichen Zeit einen Schatten von 53 m wirft?

Skizze
x=1,68·53:3,2
27,8 m

2.) ●●● A 2

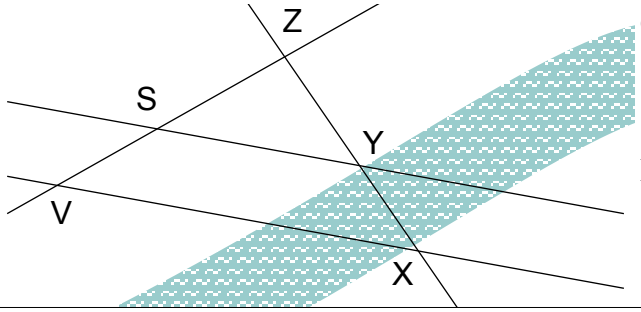

Gemessen werden:
$\overline{VZ}$ = 6,6 m
$\overline{ZS}$ = 2,5 m
$\overline{ZY}$ = 2,8 m
Berechne die Flussbreite:

$\overline{XY}$ =

Zentrum

$\overline{XZ}$ = 7,4 m

$\overline{XY}$ = 4,6 m

3.) ●●● A 3

Der Mond hat einen Durchmesser von 3 480 km und ist 384 000 km entfernt.
Welchen Durchmesser hat eine Scheibe, die den Mond gerade bedeckt, wenn man sie 64 cm vor das Auge hält?

Skizze
64·3480:384000
5,8 mm

4.) ●●● A 4

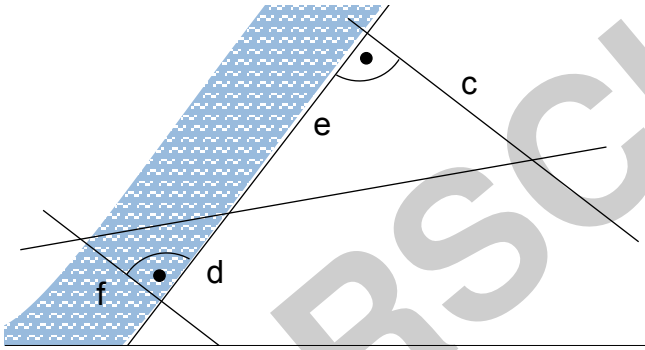

Es werden gemessen:
c = 19,9 m
e = 22,9 m
d = 12,6 m
Berechne daraus die Breite f des Flusses!

f =

Zentrum

f:d=c:e
oder
f:c=d:e

f = 10,9 m

5.) ●●● A 5

Mit dem „Daumensprung" kann man Entfernungen schätzen bzw. berechnen. Schließt man abwechselnd das rechte und linke Auge, macht der vor die Augen gehaltene Daumen auf einem angepeilten Gebäude einen "Sprung" von etwa 4 m. Wie weit ist das Gebäude etwa entfernt, wenn der Daumen 53 cm vor die Augen gehalten wird, die einen Abstand von 7,4 cm zueinander haben?

Skizze
4·0,53:0,074+0,53
29,2 m

6.) ●●●● A 6

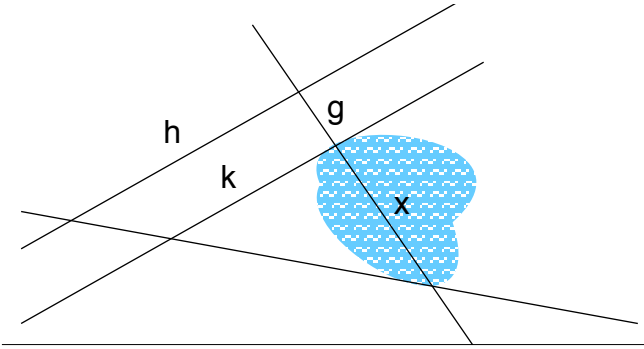

g = 17,6 m
h = 33,7 m
k = 15,1 m
Wo liegt das Zentrum?
Schreibe d. Verhältnisgleichung und berechne die Seebreite:

x =

Zentrum
x:(x+g)=k:h
(h-k)x=gk
x = 14,3 m

7.) ● A 7

Zeichne eine 14 cm lange Strecke und teile sie ohne Messung in 5 gleiche Teile.
(Zeichnung auf der Rückseite oder auf anderem Blatt!)

VORSCHAU

netzwerk lernen
© 2021 Bernhard Stern
mit RAABCMS Werkzeugen

zur Vollversion