Download

Antje Barth, Melanie Grünzig,
Simone Ruhm, Hardy Seifert

Auer Führerscheine Mathematik Klasse 6

Mit Brüchen rechnen

VORSCHAU

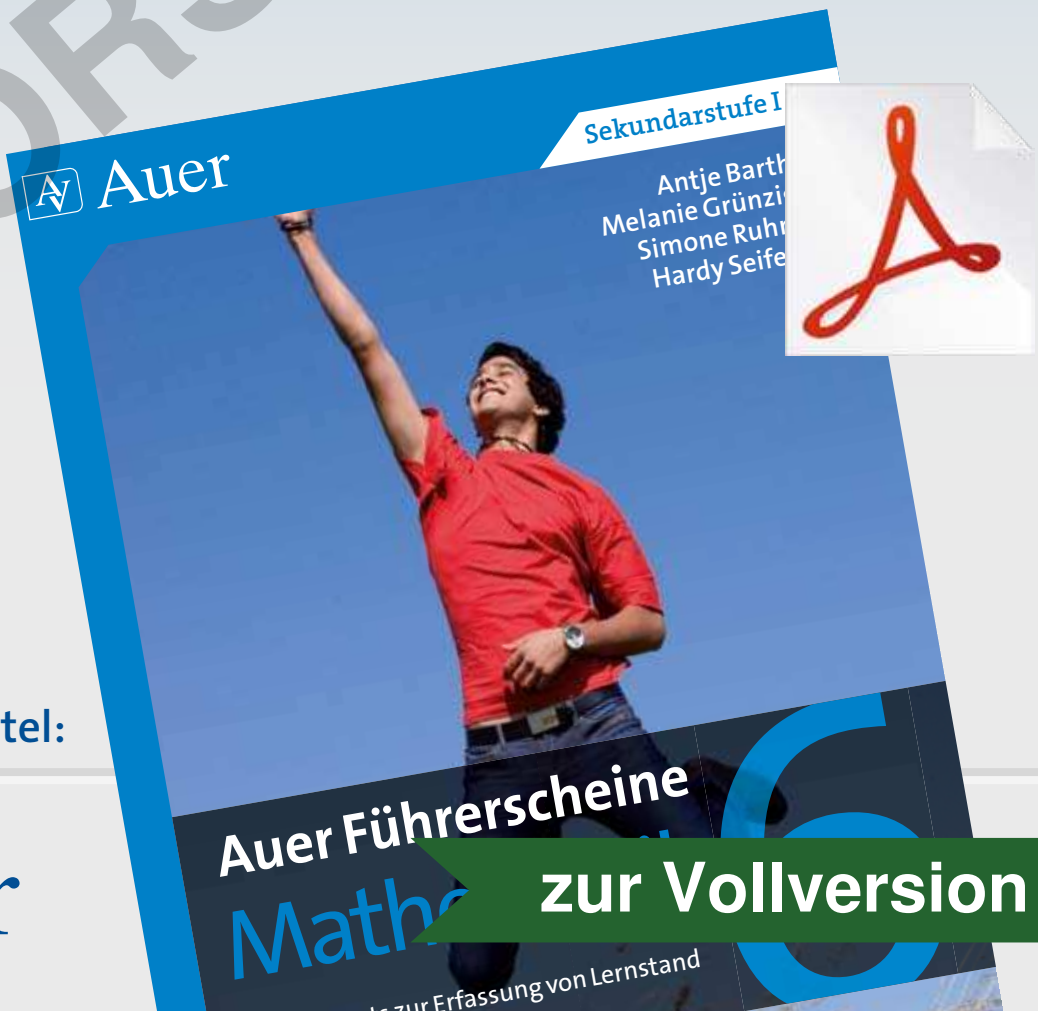

Downloadauszug
aus dem Originaltitel:

netzwerk lernen
Auer
zur Vollversion

Auer Führerscheine Mathematik Klasse 6

Mit Brüchen rechnen

VORSCHAU

Dieser Download ist ein Auszug aus dem Originaltitel
Auer Führerscheine Mathematik Klasse 6
Schnell-Tests zur Erfassung von Lernstand und Lernfortschritt

Über diesen Link gelangen Sie zur entsprechenden Produktseite im Web.
http://www.auer-verlag.de/go/dl7140

netzwerk lernen

zur Vollversion

Führerschein

Mathematik Klasse 6

Name: _____

Foto
von dir

Muster Ansicht

zur Vollversion

netzwerk lernen

A. Barth/M. Grünzig/S. Ruhm/H. Seifert: Auer Führerscheine Mathematik Klasse 6
© Auer Verlag – AAP Lehrerfachverlage GmbH, Donauwörth

(Bitte knicken!)

(bitte hier knicken)

FÜHRERSCHEIN

Teilbarkeit von natürlichen Zahlen

Bitte hier abstempeln!

Datum / Unterschrift des Lehrers

Unterschrift des Lehrers — **FÜHRERSCHEIN** Teiler und Vielfache

Unterschrift des Lehrers — **FÜHRERSCHEIN** Teilbarkeit durch 2, 5 und 10

Unterschrift des Lehrers — **FÜHRERSCHEIN** Teilbarkeit durch 4

Unterschrift des Lehrers — **FÜHRERSCHEIN** Teilbarkeit durch 3 und 9

Unterschrift des Lehrers — **FÜHRERSCHEIN** Primzahlen

Unterschrift des Lehrers — **FÜHRERSCHEIN** Größter gemeinsamer Teiler (ggT)

Unterschrift des Lehrers — **FÜHRERSCHEIN** Kleinstes gemeinsames Vielfaches (kgV)

FÜHRERSCHEIN

Mit Brüchen rechnen

Bitte hier abstempeln!

Datum / Unterschrift des Lehrers

Unterschrift des Lehrers — **FÜHRERSCHEIN** Gleichnamige Brüche addieren und subtrahieren

Unterschrift des Lehrers — **FÜHRERSCHEIN** Ungleichnamige Brüche addieren und subtrahieren

Unterschrift des Lehrers — **FÜHRERSCHEIN** Brüche mit natürlichen Zahlen multiplizieren

Unterschrift des Lehrers — **FÜHRERSCHEIN** Brüche mit Brüchen multiplizieren

Unterschrift des Lehrers — **FÜHRERSCHEIN** Brüche durch natürliche Zahlen dividieren

Unterschrift des Lehrers — **FÜHRERSCHEIN** Brüche durch Brüche dividieren

FÜHRERSCHEIN

Einführung in die Bruchrechnung

Bitte hier abstempeln!

Datum / Unterschrift des Lehrers

Unterschrift des Lehrers — **FÜHRERSCHEIN** Brüche als Teile eines Ganzen

Unterschrift des Lehrers — **FÜHRERSCHEIN** Gemischte Schreibweise

Unterschrift des Lehrers — **FÜHRERSCHEIN** Bruchteile von beliebigen Größen

Unterschrift des Lehrers — **FÜHRERSCHEIN** Erweitern und Kürzen

Unterschrift des Lehrers — **FÜHRERSCHEIN** Brüche am Zahlenstrahl

FÜHRERSCHEIN

Einführung in das Rechnen mit Dezimalbrüchen

Bitte hier abstempeln!

Datum / Unterschrift des Lehrers

Unterschrift des Lehrers — **FÜHRERSCHEIN** Dezimalbrüche in Brüche umwandeln und umgekehrt

Unterschrift des Lehrers — **FÜHRERSCHEIN** Dezimalbrüche am Zahlenstrahl

Unterschrift des Lehrers — **FÜHRERSCHEIN** Vergleichen von Dezimalbrüchen

A. Barth/M. Grünzig/S. Ruhm/H. Seifert: Auer Führerscheine Mathematik 6 © Auer Verlag – AAP Lehrerfachverlage GmbH, Donauwörth

Muster Ansicht
VORSCHAU Nur

netzwerk lernen

zur Vollversion

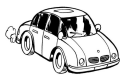

Gleichnamige Brüche addieren und subtrahieren

1. Berechne.

a) $\frac{7}{10} + \frac{2}{10}$	$\frac{9}{20}$ ☐ $\frac{9}{10}$ ☐ 9 ☐	☒
b) $\frac{5}{7} - \frac{2}{7}$	$\frac{3}{7}$ ☐ $\frac{7}{7}$ ☐ 3 ☐	☒
c) $\frac{11}{20} + \frac{6}{20} - \frac{3}{20}$	$\frac{2}{20}$ ☐ $\frac{20}{20}$ ☐ $\frac{14}{20}$ ☐	☒

2. Berechne im Kopf.

a) $\frac{1}{4} + \frac{2}{4}$	$\frac{3}{4}$
b) $\frac{6}{7} - \frac{4}{7}$	$\frac{2}{7}$
c) $\frac{3}{8} + \frac{3}{8} + \frac{3}{8} + \frac{3}{8}$	$\frac{12}{8}$

3. Ergänze die Lücken

a) $\frac{1}{5} + \square = \frac{9}{5}$	$\frac{8}{5}$
b) $\square - \frac{8}{14}$ [illegible]	$\frac{29}{14}$
c) $\frac{2}{11}$ [illegible]	$\frac{85}{11}$
d) $1 - \square$ [illegible]	$\frac{12}{13}$

4. Ergänze zu einem Ganzen.

a) $\frac{7}{15}$	$\frac{8}{15}$
b) $\frac{23}{40}$	$\frac{17}{40}$
c) $\frac{98}{1\,000}$	$\frac{902}{1\,000}$
d) $\frac{76}{100}$	$\frac{24}{100}$

5. Von einem Laib Käse isst Familie Schneck $\frac{5}{12}$ an einem Tag und $\frac{3}{12}$ in der folgenden Nacht.

Wie viel Käse bleibt übrig?	$\frac{4}{12}$

Muster zur Vorschau Ansicht

netzwerk lernen
Mit Brüchen rechnen
zur Vollversion

A. Barth/M. Grünzig/S. Ruhm/H. Seifert: Auer Führerscheine Mathematik Klasse 6 © Auer Verlag – AAP Lehrerfachverlage GmbH, Donauwörth

Gleichnamige Brüche addieren und subtrahieren

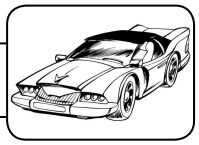

1. Berechne.

a) $\frac{9}{12} + \frac{3}{12}$	1 ☐	☒
	11 ☐	
	$\frac{1}{4}$ ☐	
b) $\frac{23}{25} - \frac{17}{25} - \frac{4}{25}$	$\frac{1}{2}$ ☐	
	2 ☐	
	$\frac{2}{25}$ ☐	☒
c) $1\frac{1}{2} - \frac{3}{2}$	4 ☐	
	1 ☐	
	0 ☐	☒

2. Berechne im Kopf und stelle das Ergebnis in gemischter Schreibweise dar, wenn möglich.

a) $\frac{8}{9} + \frac{7}{9} + \frac{10}{9}$	$2\frac{7}{9}$
b) $\frac{40}{6} - \frac{13}{6} - \frac{7}{6}$	$3\frac{2}{6}$
c) $\frac{52}{63} + \frac{8}{63} - \frac{34}{63} + \frac{51}{63}$	$1\frac{14}{63}$
d) $\frac{500}{3080} - \frac{71}{3080} + \frac{4}{3080}$	$\frac{433}{3080}$

3. Ergänze die Lücken.

a) $\square - \frac{5}{6} = \frac{1}{6}$	2
b) $\frac{60}{59} - \square = \frac{21}{59}$	$\frac{39}{59}$
c) $\frac{19}{200} - \frac{23}{200} + \square = \frac{51}{200}$	$\frac{55}{200}$
d) $\frac{6}{7} + \square + \frac{10}{7} = \frac{23}{7}$	1

4. Die Familie von Schleim stellt ihre eigene Bowle für ein Familienfest her. Latschi Schleim schüttet $\frac{3}{4}$ Liter Wasser in einen Behälter. Hinzu fügt sie $1\frac{1}{4}$ Liter Apfelsaft, $\frac{9}{4}$ Liter Kirschsaft und $\frac{2}{4}$ Zitronensaft.

Welche Menge Bowle entsteht?	$4\frac{3}{4}\ \ell$

5. Martina hat viele Hobbys. $\frac{7}{12}$ ihrer Zeit verbringt sie mit Stricken, $\frac{1}{12}$ mit Naildesign, $\frac{2}{12}$ mit Internetaktivitäten.

Wie viel Zeit bleibt ihr für Sport?	$\frac{2}{12}$

Muster zur Vorschau Ansicht

netzwerk lernen

zur Vollversion

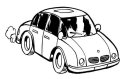

Ungleichnamige Brüche addieren und subtrahieren

1. Berechne.

a) $\frac{7}{4} + \frac{5}{2}$	$\frac{12}{6}$ ☐ $\frac{17}{4}$ ☐ $\frac{12}{4}$ ☐	☒
b) $\frac{6}{18} - \frac{1}{9}$	$\frac{4}{18}$ ☐ $\frac{2}{9}$ ☐ $\frac{5}{9}$ ☐	☒
c) $\frac{31}{50} + \frac{2}{5} - \frac{3}{25}$	$\frac{45}{50}$ ☐ $\frac{30}{20}$ ☐ $\frac{49}{50}$ ☐	☒

2. Setze ein >, < oder = ein.

a) $\frac{4}{7} + \frac{3}{10}$ ☐ 1	> ☐ < ☐ = ☐	☒
b) $\frac{1}{2} + \frac{9}{10}$ ☐ $1\frac{1}{2}$	< ☐ > ☐ = ☐	☒
c) $\frac{30}{14} - \frac{10}{7} +$ ☐ 1	= ☐ > ☐ < ☐	☒

3. Finde den kleinsten Hauptnenner von ...

a) ... $\frac{1}{8}$ und $\frac{3}{5}$.	40 ☐ 8 ☐ 20 ☐	☒
b) ... $\frac{3}{4}$ und $\frac{5}{6}$.	2 ☐ 12 ☐ 24 ☐	☒

4. Milan hatte Geburtstag. Leider ist nicht sehr viel Kuchen gegessen worden. Es blieben $\frac{3}{4}$ vom Kirschkuchen, $\frac{1}{6}$ vom Schokokuchen, $\frac{3}{8}$ vom Obstkuchen und $\frac{1}{2}$ Streuselkuchen übrig.

Wie viel Kuchen ist insgesamt noch übrig?	$1\frac{19}{24}$

Muster zur VORSCHAU Ansicht

netzwerk lernen
Mit Brüchen rechnen
zur Vollversion

Ungleichnamige Brüche addieren und subtrahieren

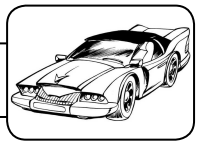

1. Berechne.

a) $\frac{3}{21} + \frac{2}{14}$	$\frac{5}{35}$ ☐ $\frac{2}{7}$ ☐ $\frac{1}{7}$ ☐	☒
b) $\frac{4}{5} + \frac{3}{5} + \frac{1}{15}$	$\frac{22}{15}$ ☐ $\frac{21}{15}$ ☐ $\frac{8}{5}$ ☐	☒
c) $\frac{5}{10} - \frac{1}{2}$	$\frac{4}{8}$ ☐ $\frac{1}{2}$ ☐ 0 ☐	☒

2. Setze ein >, < oder = ein.

a) $\frac{3}{24} + \frac{6}{16}$ ☐ $\frac{1}{2}$	> ☐ < ☐ = ☐	☒
b) $\frac{37}{50} + \frac{1}{2}$ ☐ 1	< ☐ > ☐ = ☐	☒
c) $\frac{30}{40} + \frac{39}{52} -$ ☐ $\frac{1}{2}$	= ☐ > ☐ < ☐	☒

3. Finde den kleinsten Hauptnenner von …

a) … $\frac{1}{13}$ und $\frac{3}{7}$.	91 ☐ 20 ☐ 13 ☐	☒
b) … $\frac{4}{20}$ und $\frac{6}{15}$.	5 ☐ 35 ☐ 60 ☐	☒

4. Die Fläche eines Landes setzt sich folgendermaßen zusammen: $\frac{6}{20}$ sind bewaldet, $\frac{1}{5}$ ist Grünland, $\frac{7}{50}$ dienen als Acker, $\frac{3}{10}$ sind bebaut.

Über welchen Bruchteil ist uns nichts bekannt?	$\frac{3}{50}$

___ 9 P.

Muster zur VORSCHAU Ansicht

netzwerk lernen

zur Vollversion

A. Barth/M. Grünzig/S. Ruhm/H. Seifert: Auer Führerscheine Mathematik Klasse 6 © Auer Verlag – AAP Lehrerfachverlage GmbH, Donauwörth

1. Schreibe als Produkt und berechne.

a) $\frac{3}{8} + \frac{3}{8} + \frac{3}{8} + \frac{3}{8} + \frac{3}{8}$	$\frac{15}{8}$ ☐ $\frac{18}{8}$ ☐ $\frac{15}{40}$ ☐	☒
b) $\frac{6}{10} + \frac{6}{10} + \frac{6}{10} + \frac{6}{10} + \frac{6}{10} + \frac{6}{10}$	$\frac{36}{60}$ ☐ $\frac{36}{10}$ ☐ $\frac{6}{100}$ ☐	☒

2. Berechne.

a) $4 \cdot \frac{10}{20}$	2 ☐ 3 ☐ $\frac{40}{80}$ ☐	☒
b) $\frac{4}{7} \cdot 21$	$\frac{4}{147}$ ☐ $\frac{84}{147}$ ☐ $\frac{84}{7}$ ☐	☒
c) $\frac{5}{6} \cdot 19$	$\frac{100}{6}$ ☐ $\frac{95}{114}$ ☐ $\frac{95}{6}$ ☐	☒

3. Ergänze und rechne.

a) $\frac{3}{8} \cdot \square = \frac{9}{8}$	3
b) $\frac{\square}{900} \cdot 8 = \frac{104}{900}$	13

4. Berechne und kürze das Ergebnis, wenn möglich.

a) $7 \cdot \frac{14}{25}$	$\frac{98}{25} = 3\frac{23}{25}$
b) $\frac{31}{40} \cdot 9$	$\frac{279}{40} = 6\frac{39}{40}$

5. In einem Kasten Wasser befinden sich 12 Flaschen mit je $\frac{7}{10}$ Litern.

Wie viel Liter Wasser sind insgesamt in dem Kasten?	$\frac{84}{10} = 8\frac{2}{5}$

Muster zur VORSCHAU Ansicht

netzwerk lernen
Mit Brüchen rechnen
zur Vollversion

A. Barth/M. Grünzig/S. Ruhm/H. Seifert: Auer Führerscheine Mathematik Klasse 6 © Auer Verlag – AAP Lehrerfachverlage GmbH, Donauwörth

Brüche mit natürlichen Zahlen multiplizieren

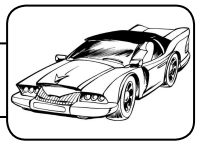

1. Schreibe als Summe und berechne.

a) $3 \cdot \frac{15}{31}$	$\frac{45}{31}$ ☐	☒
	$1\frac{13}{31}$ ☐	
	$\frac{45}{93}$ ☐	
b) $6 \cdot \frac{23}{40}$	$\frac{120}{40}$ ☐	
	$3\frac{18}{40}$ ☐	☒
	$\frac{23}{8}$ ☐	

2. Berechne.

a) $5 \cdot \frac{17}{20}$	$\frac{17}{100}$ ☐	
	$\frac{95}{20}$ ☐	
	$4\frac{1}{4}$ ☐	☒
b) $15 \cdot \frac{4}{7}$	$\frac{38}{7}$ ☐	
	$8\frac{4}{7}$ ☐	☒
	$\frac{105}{4}$ ☐	
c) $\frac{5}{6} \cdot 19$	$\frac{100}{6}$ ☐	
	$\frac{95}{114}$ ☐	
	$\frac{95}{6}$ ☐	☒

3. Ergänze die Lücken.

a) $\frac{3}{5} \cdot \square \cdot 4 = \frac{36}{5}$	3
b) $9 \cdot \square = \frac{108}{9}$	$\frac{108}{81}$

4. Berechne und kürze das Ergebnis, wenn möglich.

a) $8 \cdot \frac{13}{24}$	$\frac{104}{24} = 4\frac{1}{3}$
b) $\frac{25}{30} \cdot 7$	$\frac{175}{30} = 5\frac{5}{6}$

5. Jonas fährt jede Woche 3-mal zu seinem Freund Mustafa. Jede Strecke ist $17\frac{1}{3}$ km lang.

Wie viel Kilometer legt Jonas in einer Woche zurück?	104 km

Muster zur Vorschau Ansicht

netzwerk lernen

zur Vollversion

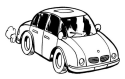

Brüche mit Brüchen multiplizieren

1. Berechne das Produkt.

a) $\frac{2}{3} \cdot \frac{5}{7}$	$\frac{10}{21}$ ☐ $\frac{5}{10}$ ☐ $\frac{12}{10}$ ☐	☒
b) $\frac{3}{8} \cdot \frac{4}{5}$	$\frac{7}{13}$ ☐ $\frac{12}{40}$ ☐ $\frac{20}{24}$ ☐	☒
c) $\frac{7}{9} \cdot \frac{5}{8}$	$\frac{35}{27}$ ☐ $\frac{12}{17}$ ☐ $\frac{35}{72}$ ☐	☒

2. Berechne möglichst einfach. Kürze das Ergebnis.

a) $\frac{4}{5} \cdot \frac{7}{16}$	$\frac{7}{20}$ ☐ $\frac{28}{80}$ ☐ $\frac{11}{21}$ ☐	☒
b) $1\frac{2}{3} \cdot \frac{1}{5}$	$\frac{12}{15}$ ☐ $\frac{1}{3}$ ☐ $\frac{1}{5}$ ☐	☒

3. Schreibe das Produkt und berechne. Kürze das Ergebnis, wenn möglich.

a) $\frac{7}{8}$ von $\frac{1}{2}$	$\frac{7}{16}$
b) $\frac{9}{12}$ von $\frac{2}{5}$	$\frac{3}{10}$
c) $\frac{1}{4}$ von $3\frac{2}{5}$	$\frac{17}{20}$
d) $1\frac{2}{5}$ von $\frac{3}{7}$	$\frac{3}{5}$

4. Berechne. Schreibe das Ergebnis als Bruch und in der kleineren Einheit.

a) ein Drittel von einer Dreiviertelstunde	$\frac{1}{4}$ h = 15 min
b) zwei Fünftel von einem halben Meter	$\frac{1}{5}$ m = 2 dm = 20 cm
c) $\frac{5}{9}$ von $\frac{3}{7}$ Wochen	$\frac{5}{21}$ Wochen = 1 Tag und 16 h

Muster zur Vorschau Ansicht

netzwerk lernen
Mit Brüchen rechnen

zur Vollversion

Brüche mit Brüchen multiplizieren

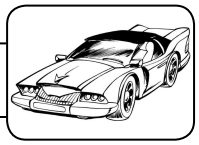

1. Berechne das Produkt im Kopf und kürze das Ergebnis.

a) $\frac{8}{21} \cdot \frac{7}{16}$	$\frac{1}{6}$ ☐ $\frac{56}{21}$ ☐ $\frac{56}{56}$ ☐	☒
b) $\frac{9}{12} \cdot \frac{9}{12}$	$\frac{9}{12}$ ☐ $\frac{9}{16}$ ☐ $\frac{81}{144}$ ☐	☒
c) $\frac{5}{18} \cdot \frac{70}{40}$	$\frac{35}{72}$ ☐ $\frac{8}{14}$ ☐ $\frac{6}{14}$ ☐	☒

2. Berechne möglichst einfach. Kürze das Ergebnis.

a) $3\frac{1}{4} \cdot \frac{4}{3}$	$\frac{14}{3}$ ☐ $4\frac{1}{3}$ ☐ $12\frac{4}{12}$ ☐	☒
b) $\frac{14}{56} \cdot \frac{8}{7}$	1 ☐ $\frac{2}{7}$ ☐ $\frac{4}{9}$ ☐	☒

3. Schreibe das Produkt und berechne. Kürze das Ergebnis, wenn möglich.

a) $\frac{1}{2}$ von $\frac{9}{10}$	$\frac{9}{20}$
b) $1\frac{2}{5}$ von $\frac{6}{7}$	$1\frac{1}{5}$
c) $\frac{1}{7}$ von $4\frac{2}{9}$	$\frac{38}{63}$
d) $\frac{3}{2}$ von $\frac{4}{51}$	$\frac{2}{17}$

4. Berechne. Schreibe das Ergebnis als Bruch und in der kleineren Einheit.

a) $\frac{5}{6}$ von einem achtel Kilometer	$\frac{5}{48}$ km
b) $3\frac{6}{7}$ von 4 Litern	$15\frac{3}{7}$ Liter
c) $\frac{9}{16}$ von $\frac{2}{27}$ Kilogramm	$\frac{1}{24}$ kg

Muster zur VORSCHAU Ansicht

netzwerk lernen
zur Vollversion

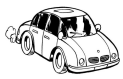

Brüche durch natürliche Zahlen dividieren

1. Berechne.

a) $\frac{3}{4}\ \ell : 5$	$\frac{3}{20}\ \ell$ ☐ nicht möglich ☐ $\frac{15}{4}\ \ell$ ☐	☒
b) $\frac{18}{25}$ km : 3	$\frac{18}{8}$ km ☐ $\frac{6}{25}$ km ☐ $\frac{18}{100}$ km ☐	☒
c) $\frac{3}{5}$ kg : 5	3 kg ☐ 5 kg ☐ $\frac{3}{25}$ kg ☐	☒

2. Berechne möglichst einfach. Kürze das Ergebnis.

a) $3\frac{1}{2} : 2$	$1\frac{3}{4}$ ☐ $1\frac{1}{2}$ ☐ $1\frac{1}{4}$ ☐	☒
b) $3\frac{4}{5} : 3$	$1\frac{12}{5}$ ☐ $2\frac{2}{25}$ ☐ $1\frac{4}{15}$ ☐	☒

3. Berechne im Kopf. Kürze das Ergebnis, wenn möglich.

a) $\frac{1}{2} :$	$\frac{1}{8}$
b) $\frac{2}{9} : 5$	$\frac{2}{45}$
c) $\frac{4}{11} : 6$	$\frac{2}{33}$
d) $1\frac{3}{5} : 8$	$\frac{1}{5}$

4. Ergänze die Lücken.

a) $\frac{\square}{4} : 5 = \frac{3}{20}$	3
b) $\frac{6}{7} : \square = \frac{2}{7}$	3
c) $\frac{4}{\square} : 3 = \frac{4}{39}$	13

5. $\frac{3}{4}\ \ell$ Milch werden auf 7 Katzenbabys verteilt.

Wie viel Milch bekommt jede Katze?	$\frac{3}{28}\ \ell$

13 P

Muster zur Vorschau Ansicht

netzwerk lernen
Mit Brüchen rechnen

zur Vollversion

Brüche durch natürliche Zahlen dividieren

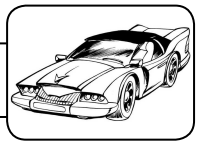

1. Berechne.

a) $\frac{4}{6}$ h : 10	$\frac{2}{60}$ h ☐ 4 min ☐ $\frac{1}{4}$ h ☐	☒
b) $\frac{6}{20}$ ℓ : 100	$\frac{3}{200}$ ℓ ☐ $\frac{3}{100}$ ℓ ☐ $\frac{3}{1000}$ ℓ ☐	☒
c) $\frac{70}{100}$ mg : 12	$\frac{7}{120}$ mg ☐ $\frac{700}{20}$ mg ☐ $\frac{840}{100}$ mg ☐	☒

2. Berechne möglichst einfach. Kürze das Ergebnis.

a) $3\frac{3}{5}$: 9	$\frac{4}{7}$ ☐ $\frac{8}{9}$ ☐ $\frac{2}{5}$ ☐	☒
b) $8\frac{2}{5}$: 35	$\frac{6}{40}$ ☐ $\frac{6}{25}$ ☐ $\frac{125}{8}$ ☐	☒

3. Berechne im Kopf. Kürze das Ergebnis, wenn möglich.

a) $\frac{5}{9}$: 5	$\frac{1}{9}$
b) $\frac{16}{37}$: 4	$\frac{4}{37}$
c) $5\frac{1}{6}$: 2	$2\frac{7}{12}$
d) $1\frac{15}{41}$: 7	$\frac{8}{41}$

4. Ergänze die Lücken.

a) $\frac{4}{3}$: ☐ = $\frac{2}{9}$	6
b) $\frac{9}{☐}$: 8 = $\frac{9}{96}$	12
c) $2\frac{1}{4}$: ☐ = $\frac{3}{8}$	6

5. Lucy hat im Kühlschrank 4 Flaschen mit $\frac{3}{4}$ ℓ Saft. Sie möchte diesen gerecht auf sich und 5 Freunde aufteilen.

Wie viel bekommt jeder?	$\frac{1}{2}$ ℓ

Muster zur VORSCHAU Ansicht

netzwerk lernen

zur Vollversion

1. Notiere den Kehrwert.

a) $\frac{7}{8}$	$\frac{8}{7}$
b) $\frac{4}{56}$	$\frac{56}{4}$

2. Wie oft ist die eine Größe in der anderen enthalten?

a) $\frac{1}{4}$ kg in $\frac{7}{4}$ kg	7-mal
b) $\frac{8}{6}$ m in $5\frac{1}{3}$ m	4-mal

3. Berechne und kürze das Ergebnis, wenn möglich.

a) $20 : \frac{3}{4}$	$26\frac{2}{3}$
b) $\frac{5}{9} : \frac{5}{11}$	$1\frac{2}{9}$
c) $\frac{6}{15} : \frac{24}{25}$	$\frac{5}{12}$

4. Melanie Mutter füllt $20\frac{3}{4}$ ℓ Apfelsaft in $\frac{3}{4}$ ℓ Flaschen ab.

Wie viele Flaschen benötigt sie?	$27\frac{2}{3} \approx 28$

5. Ergänze die Lücken.

a) $\square : \frac{2}{8} = 8$	2
b) $\frac{7}{10} : \square = 10$	$\frac{7}{100}$
c) $\square : \frac{4}{9} = \frac{1}{3}$	$\frac{4}{27}$

6. Klein Cedric denkt an einen Bruch. Wenn man ihn durch $\frac{3}{11}$ dividiert, erhält man $1\frac{2}{9}$.

Welcher Bruch ist es?	$\frac{1}{3}$

Muster zur Vorschau Ansicht

netzwerk lernen

zur Vollversion

A. Barth/M. Grünzig/S. Ruhm/H. Seifert: Auer Führerscheine Mathematik Klasse 6 © Auer Verlag – AAP Lehrerfachverlage GmbH, Donauwörth

Brüche durch Brüche dividieren

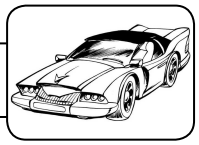

1. Berechne.

a) $4\frac{3}{8} : 1\frac{1}{2}$	$2\frac{11}{12}$
b) $2\frac{4}{9} : 2\frac{4}{8}$	$\frac{44}{45}$
c) $3\frac{2}{5} : \frac{17}{15}$	3

2. Ergänze die Lücken.

a) $\square : \frac{8}{9} = 5\frac{5}{8}$	5
b) $\frac{1}{3} : \frac{\square}{13} = \frac{13}{36}$	12
c) $\frac{\square}{55} : \frac{75}{77} = \frac{7}{15}$	25
d) $1\frac{\square}{6} : \frac{8}{9} = 1\frac{1}{2}$	2

3. Berechne und kürze das Ergebnis, wenn möglich.

a) Simone fährt auf der Autobahn in $1\frac{2}{3}$ h eine Strecke von $191\frac{8}{9}$ km von Frankfurt nach Stuttgart. Wie viele Kilometer fährt sie durchschnittlich in einer Stunde?	$115\frac{2}{25}$ km/h
b) Markus tankt sein Auto wieder voll und zahlt 93,50 € aus, wobei er $53\frac{3}{7}$ Liter bezahlt. Wie viel kostet ein Liter?	$1\frac{3}{4}$ €

4. Berechne. Notiere zur Hilfe Zwischenschritte. Kürze das Ergebnis, wenn möglich.

a) $\frac{1}{3} : \frac{2}{5} : \frac{4}{7}$	$\frac{1}{3} \cdot \frac{5}{2} \cdot \frac{7}{4} = \frac{35}{24}$
b) $\frac{2}{9} : \frac{2}{3} : 9$	$\frac{2}{9} \cdot \frac{3}{2} \cdot \frac{1}{9} = \frac{1}{27}$
c) $5\frac{1}{2} : \frac{44}{60} : \frac{6}{8}$	$\frac{11}{2} \cdot \frac{60}{44} \cdot \frac{8}{6} = 10$

___ 12 P.

Muster zur Vorschau Ansicht

netzwerk lernen

zur Vollversion

Muster zur VORSCHAU Ansicht

Impressum

© 2013 Auer Verlag
AAP Lehrerfachverlage GmbH
Alle Rechte vorbehalten.

Das Werk als Ganzes sowie in seinen Teilen unterliegt dem deutschen Urheberrecht. Der Erwerber des Werkes ist berechtigt, das Werk als Ganzes oder in seinen Teilen für den eigenen Gebrauch und den Einsatz im Unterricht zu nutzen. Die Nutzung ist nur für den genannten Zweck gestattet, nicht jedoch für einen weiteren kommerziellen Gebrauch, für die Weiterleitung an Dritte oder für die Veröffentlichung im Internet oder in Intranets. Eine über den genannten Zweck hinausgehende Nutzung bedarf in jedem Fall der vorherigen schriftlichen Zustimmung des Verlages.

Die AAP Lehrerfachverlage GmbH kann für die Inhalte externer Sites, die sie mittels eines Links oder sonstiger Hinweise erreichen, keine Verantwortung übernehmen. Ferner haftet die AAP Lehrerfachverlage GmbH nicht für direkte oder indirekte Schäden (inkl. entgangener Gewinne), die auf Informationen zurückgeführt werden können, die auf diesen externen Websites stehen.

Autor: A. Barth, M. Grünzig, S. Ruhm, H. Seifert
Illustrationen: Steffen Jähde, Sundhagen

www.auer-verlag.de

netzwerk lernen

zur Vollversion