DOWNLOAD

Ulrike Löffler
Isabel Schick

Den sicheren Umgang mit Geld üben

Arbeitsblätter für Schüler mit geistiger Behinderung

VORSCHAU

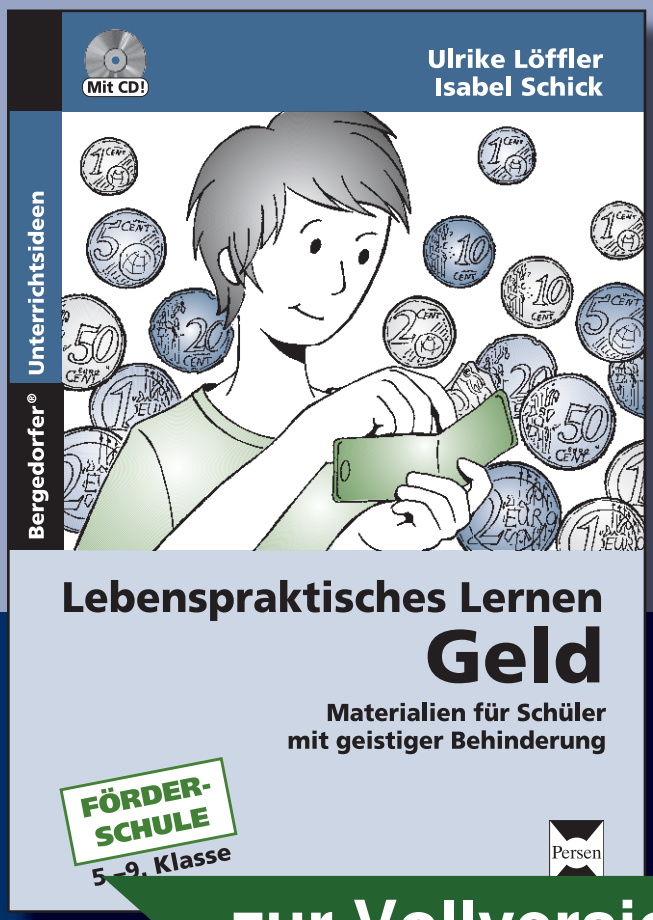

Downloadauszug
aus dem Originaltitel:

netzwerk
lernen

zur Vollversion

Name:

Thema: Dezimale Schreibweise von Geldbeträgen 1

Schreibe die Geldbeträge auf!

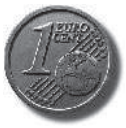	**= 1 ct.**	€ 0,01	**= 0,01 €**
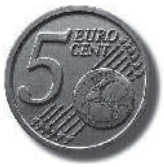		€	
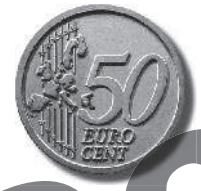		€	
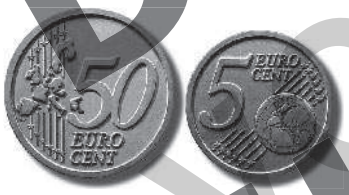		€	
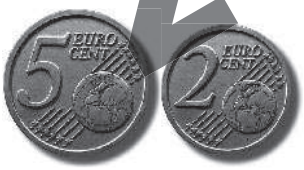		€	
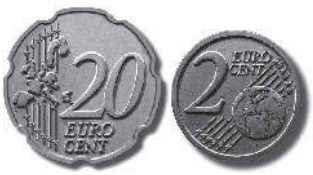		€	

Download VORSCHAU zur Ansicht

netzwerk lernen

zur Vollversion

Name:

Thema: Dezimale Schreibweise von Geldbeträgen 2

Schreibe die Geldbeträge auf!

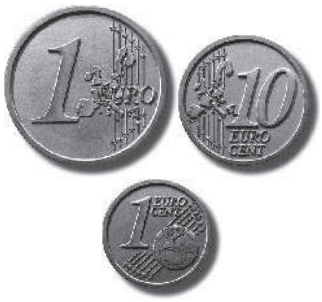	**= 1 € und 11 ct.**	€ 1,11	**= 1,11 €**
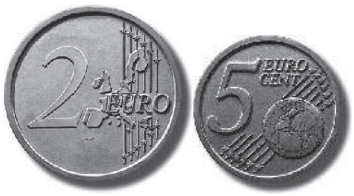		€	
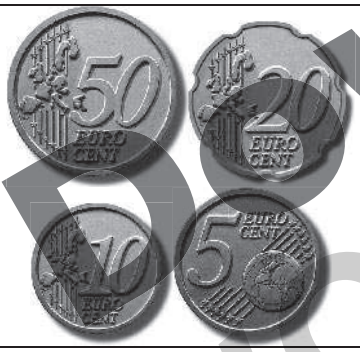		€	
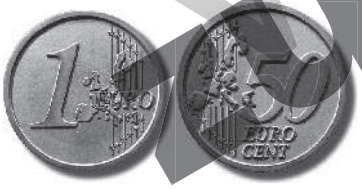		€	
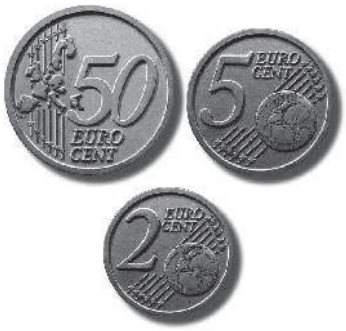		€	

Download VORSCHAU für Ansicht

netzwerk lernen

zur Vollversion

Name:

Thema: Dezimale Schreibweise von Geldbeträgen 3

Schreibe die Geldbeträge auf!

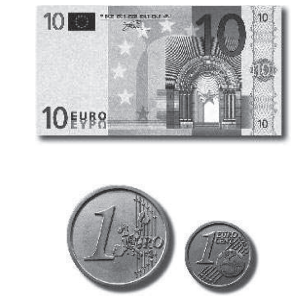	**= 11 € und 1 ct.**	€ 11,01	**= 11,01 €**
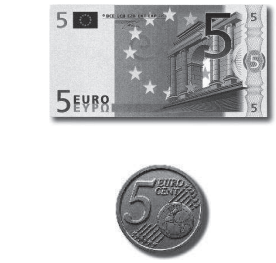		€	
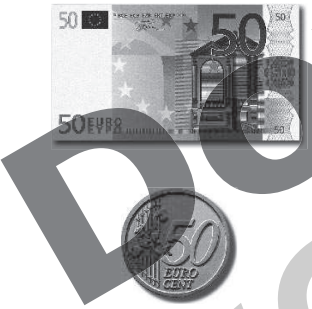		€	
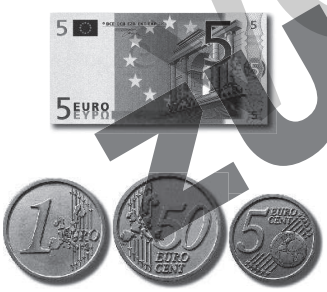		€	
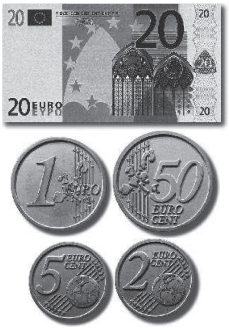		€	

Download zur Ansicht VORSCHAU

netzwerk lernen

zur Vollversion

Name:

Thema: Was brauche ich zum Bezahlen? – Passend bezahlen 1

1 €		2 €	
50 ct.		50 ct.	
2 €		20 ct.	
20 ct.		50 ct.	
50 ct.		2 €	
2 €		50 ct.	
1 €		1 €	

Download zur Ansicht
VORSCHAU

netzwerk lernen
zur Vollversion

Name:

Thema: Was brauche ich zum Bezahlen? – Passend bezahlen 2

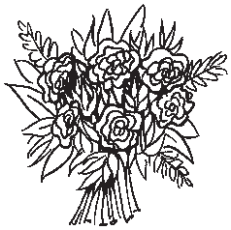 5 €	
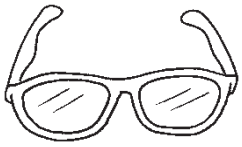 20 €	
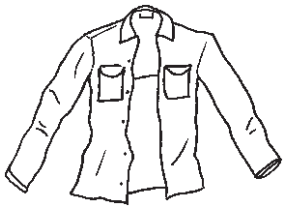 100 €	
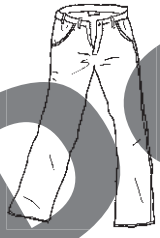 50 €	
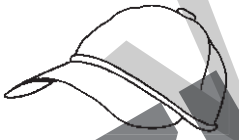 5 €	
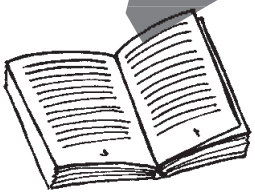 10 €	
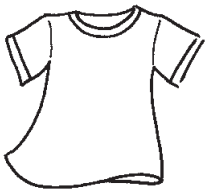 20 €	

Download zur Ansicht
VORSCHAU
netzwerk lernen
zur Vollversion

Name:

Thema: Was brauche ich zum Bezahlen? – Passend bezahlen 3

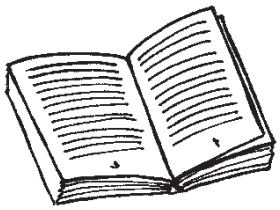 10,50 €	
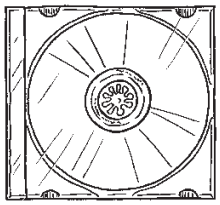 21 €	
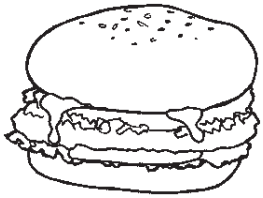 2,20 €	
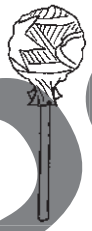 0,25 €	
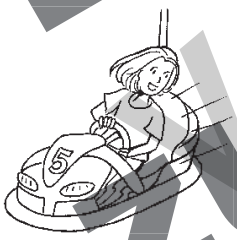 2,50 €	
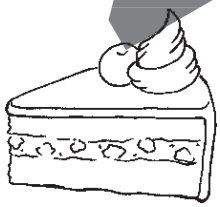 1,20 €	
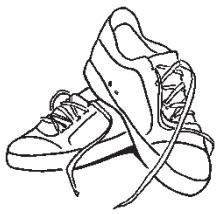 51 €	

Download zur Ansicht VORSCHAU

netzwerk lernen

zur Vollversion

Name:

Thema: Was brauche ich zum Bezahlen? – Passend bezahlen 4

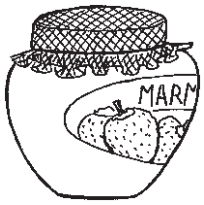 1,59 €	
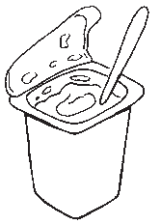 0,58 €	
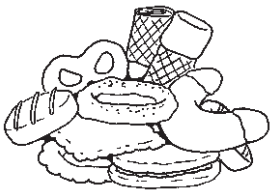 2,26 €	
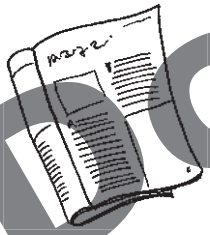 3,29 €	
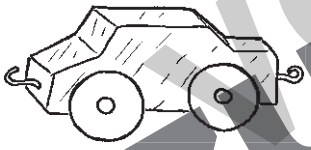 2,67 €	
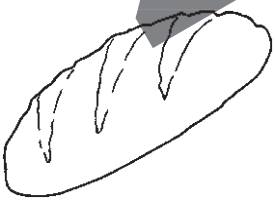 1,13 €	
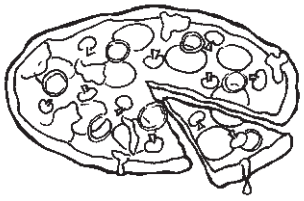 4,45 €	

Download zur Ansicht
VORSCHAU
netzwerk lernen
zur Vollversion

Name:

Thema: Was brauche ich zum Bezahlen? – Passend bezahlen 5

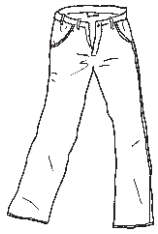 55,19 €	
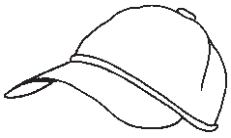 5,83 €	
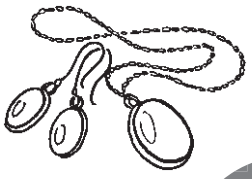 25,68 €	
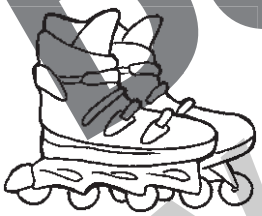 103,20 €	
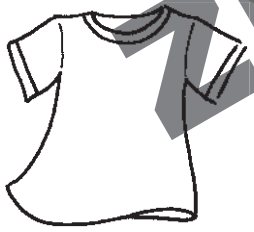 12,80 €	
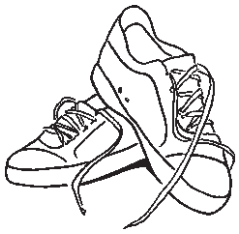 52,26 €	

Download VORSCHAU zur Ansicht

netzwerk lernen

zur Vollversion

Name:

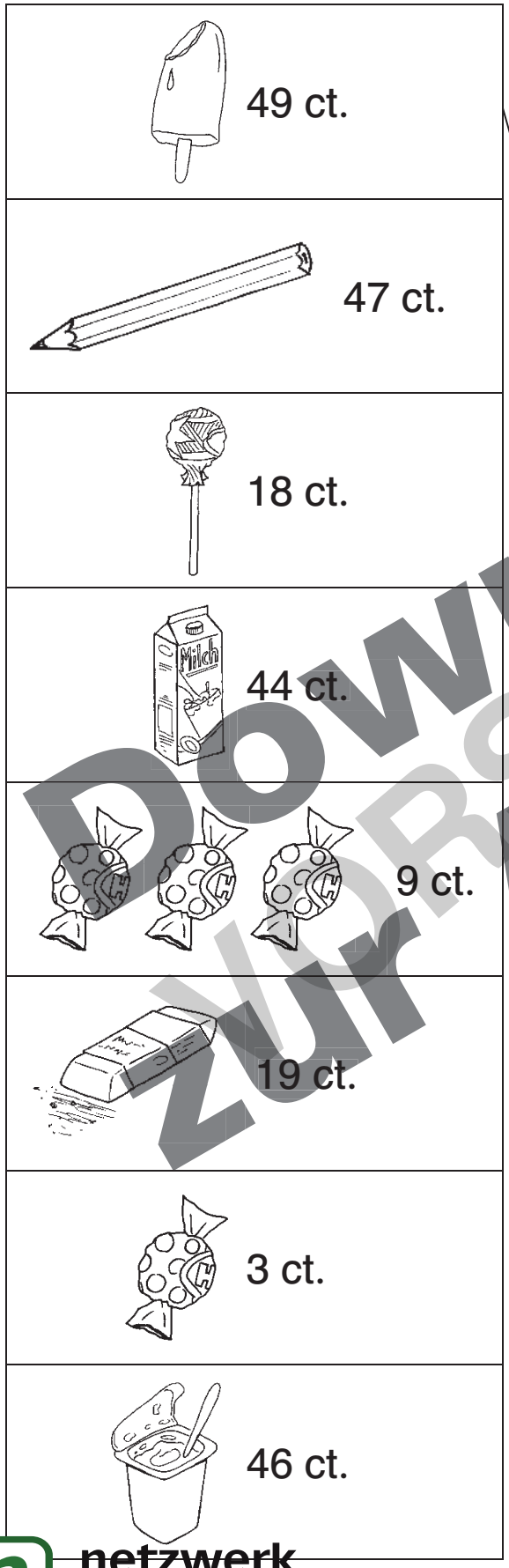

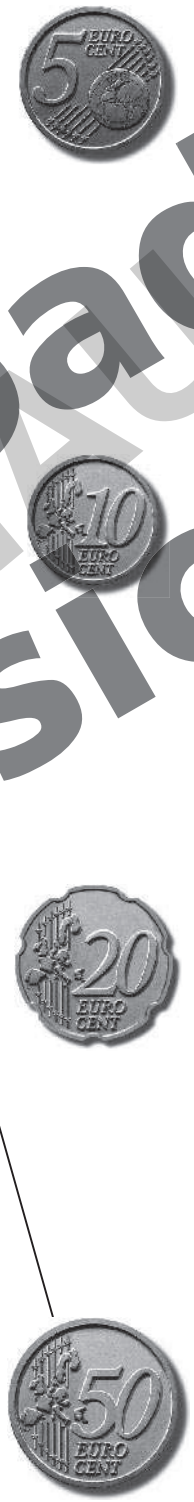

Thema: Was brauche ich zum Bezahlen? – Überzahlprinzip 1

Download VORSCHAU zur Ansicht

netzwerk lernen

zur Vollversion

Name:

Thema: Was brauche ich zum Bezahlen? – Überzahlprinzip 2

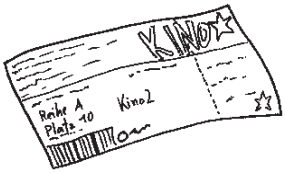

7,50 €

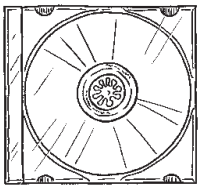

16 €

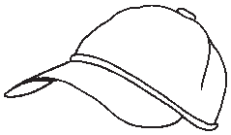

6,50 €

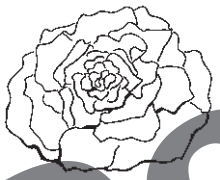

0,80 €

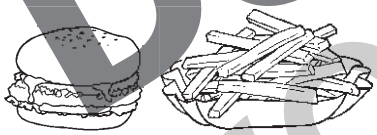

3,50 €

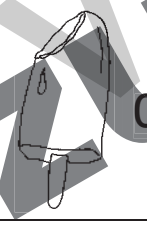

0,90 €

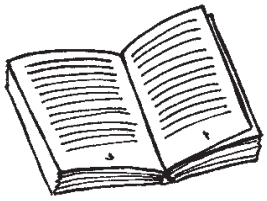

17 €

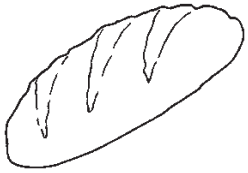

1,50 €

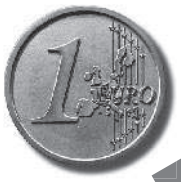

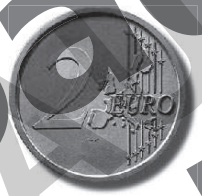

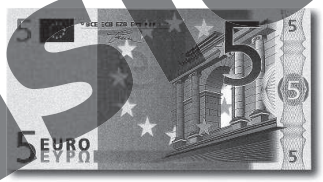

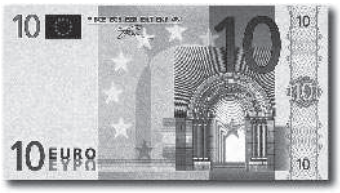

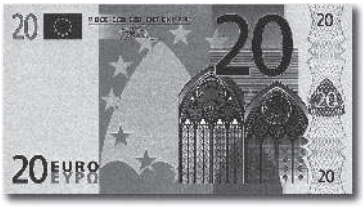

Download VORSCHAU zur Ansicht

netzwerk lernen

zur Vollversion

Name:

Thema: Was brauche ich zum Bezahlen? – Überzahlprinzip 3

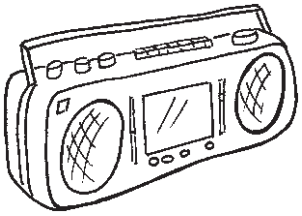	64 €
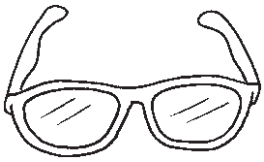	48 €
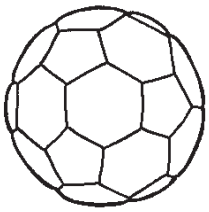	19 €
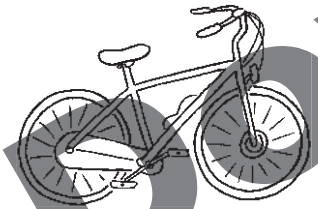	199 €
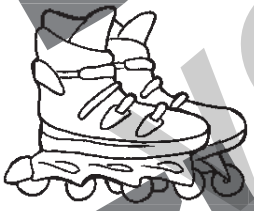	159 €
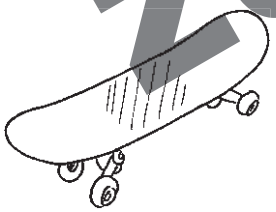	86 €
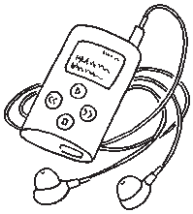	36 €

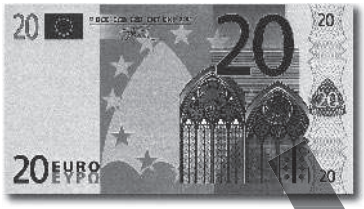

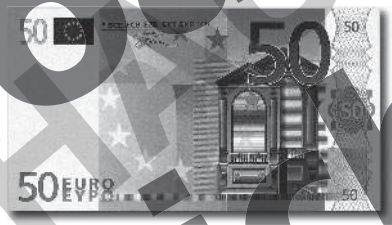

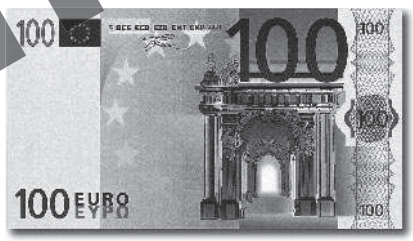

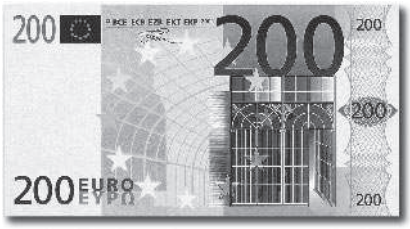

Download VORSCHAU zur Ansicht

netzwerk lernen

zur Vollversion

Das Eurospiel

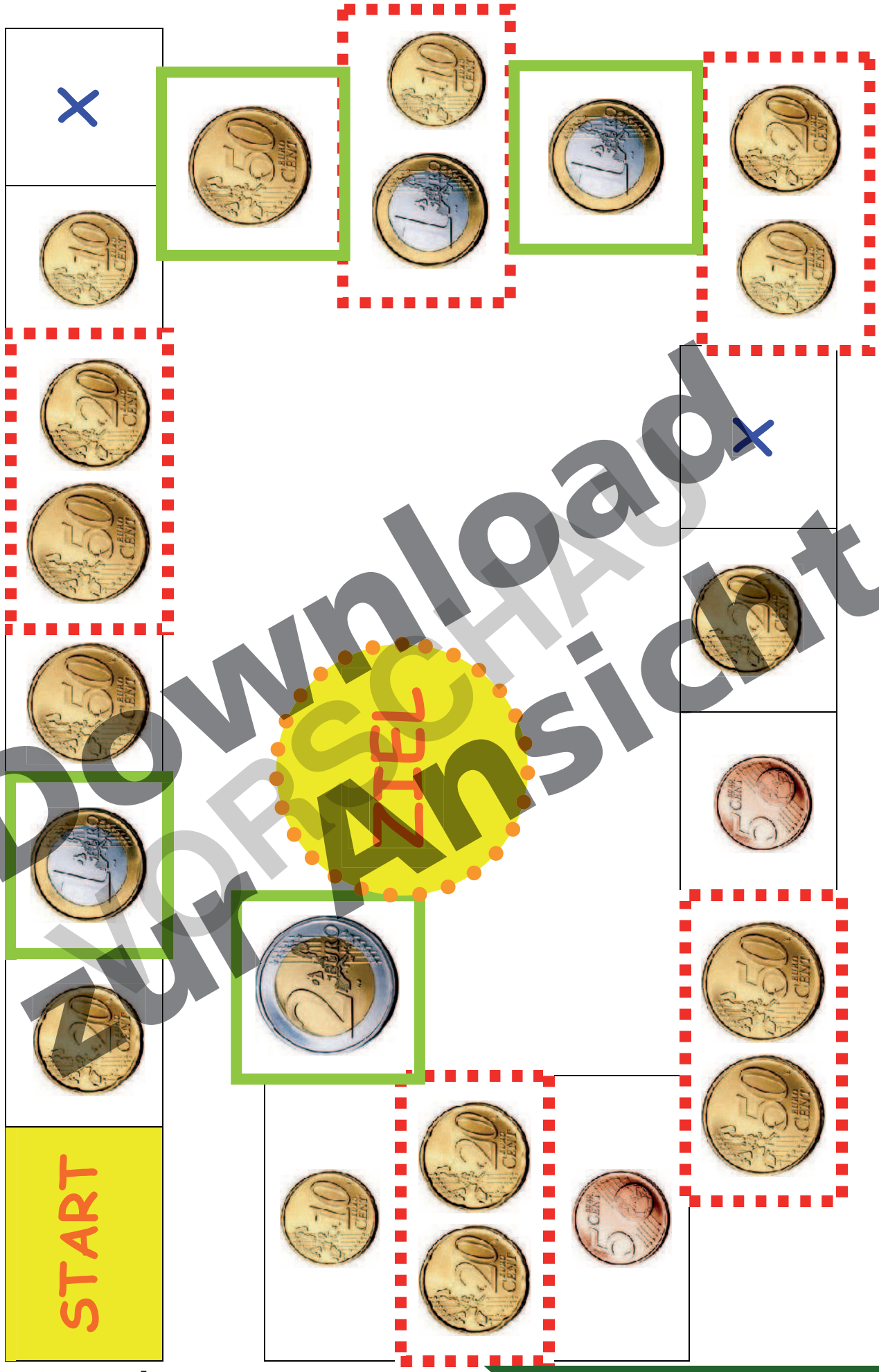

Download zur Ansicht
VORSCHAU

netzwerk lernen
zur Vollversion

Du benötigst:

- Echtes Münzgeld oder Spielgeld
- Kasse (mit ausreichender Anzahl Münzen zum Entnehmen und Wechseln von Geld entsprechend der Angaben auf den Spielfeldern)
- Spielsteine/Spielfiguren
- Würfel

Spielregeln:

Jeder Spieler erhält 5 € Startguthaben: zwei 50 ct. Münzen, eine 2 € Münze und zwei 1 € Münzen.
Die Spieler würfeln reihum und gehen immer die gewürfelte Punktzahl vor (um das Spiel zu verlängern, mit einem Würfel mit den Würfelaugen 1 bis 3 spielen).
Auf einem Feld mit **schwarzem** (dünn durchgezogenem) Rahmen nimmt der Spieler die angegebene Münze aus der Kasse. Münzwert benennen.
Auf einem Feld mit **grünem** (dick durchgezogenem) Rahmen wechselt der Spieler die angegebene Münze in der Kasse (z. B. 1 € wechseln in 2 x 50 ct.). Wert benennen und nachzählen.
Auf einem Feld mit **rotem** (dick punktiertem) Rahmen nimmt der Spieler die angegebenen Münzen aus der Kasse. Summen benennen.
Das **(blaue)** Kreuz bedeutet einmal aussetzen.
Wenn alle im Ziel sind, wird das Geld zusammen gezählt. Sieger ist, wer am Ende am meisten Geld hat.

Download nur zur Ansicht
VORSCHAU
netzwerk lernen
zur Vollversion

Name:

Thema: Was kann ich mir leisten? 1

Die Kinder haben Taschengeld bekommen.
Hilf ihnen zu überlegen, was sie sich davon kaufen könnten!

1. Amelie hat 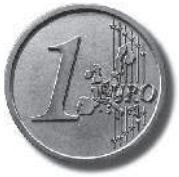

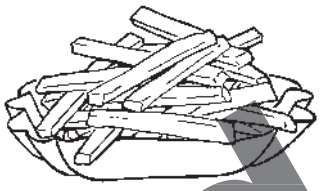

2 €

2. Johannes hat 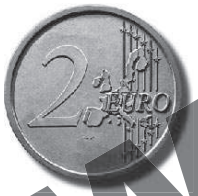

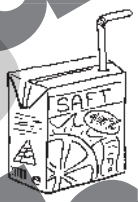

50 ct.

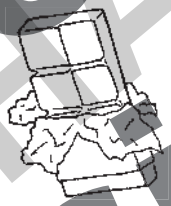

1 €

3. Tobias hat 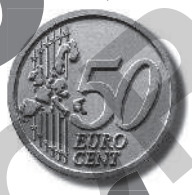

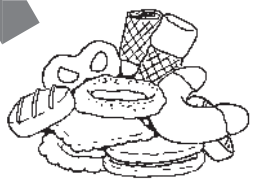

1,50 €

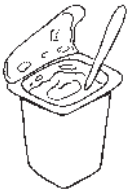

50 ct.

4. Lucas hat 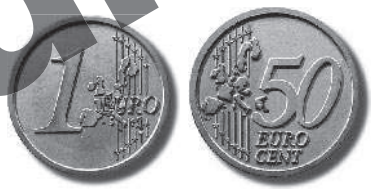

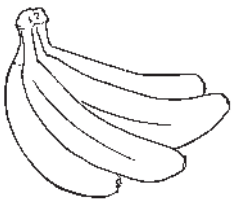

2 €

5. Felix hat 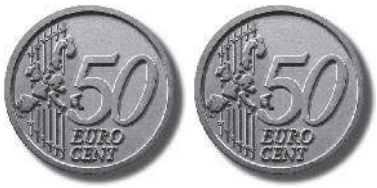

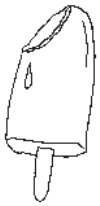

50 ct.

Download zur Ansicht
VORSCHAU

netzwerk lernen
zur Vollversion

Name:

Thema: Was kann ich mir leisten? 2

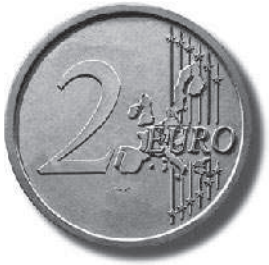

Kreise ein!

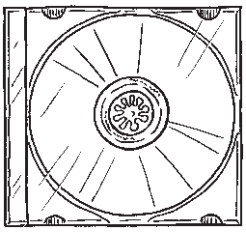	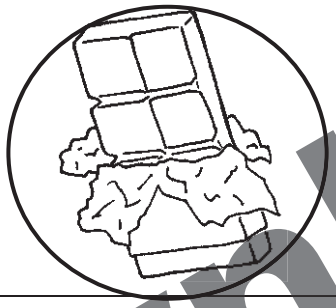	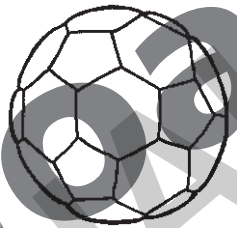	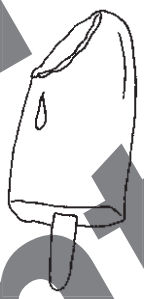
12 €	1 €	15 €	1 €
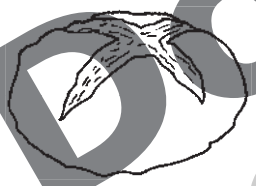	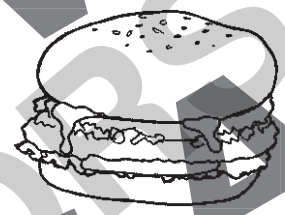	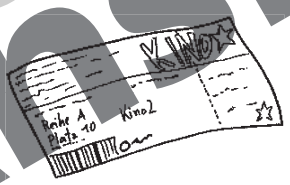	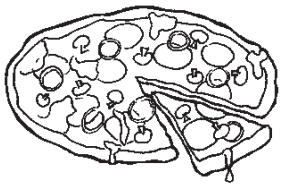
0,50 €	3 €	8 €	5 €
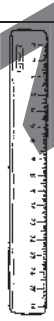	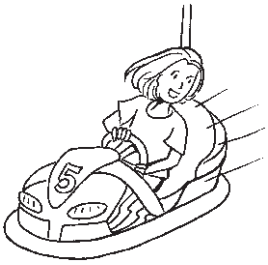	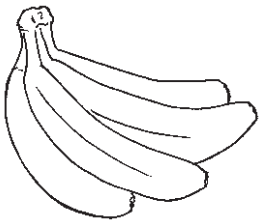	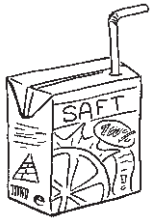
1,30 €	2,50 €	1,90 €	0,59 €

Download zur Ansicht

netzwerk lernen

zur Vollversion

Name:

Thema: Was kann ich mir leisten? 3

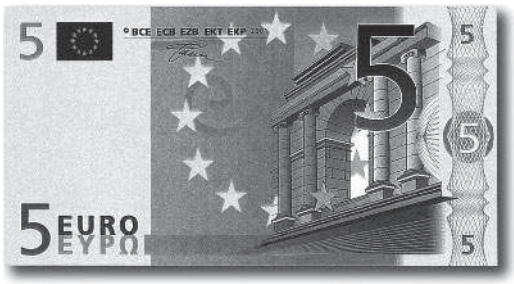

Kreise ein!

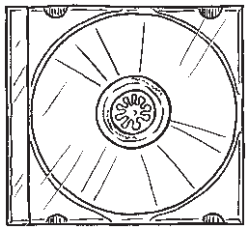	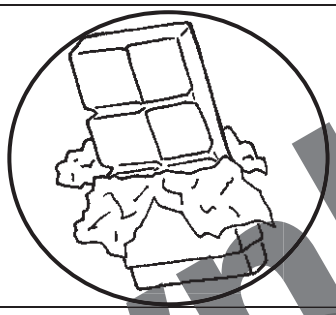	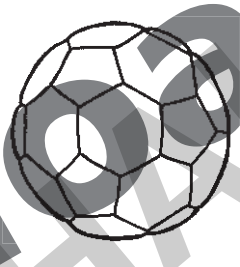	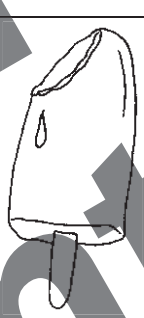
12 €	1 €	15 €	1 €
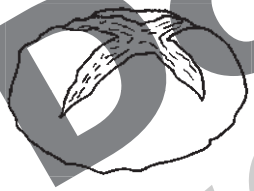	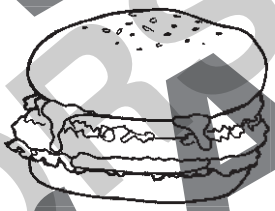	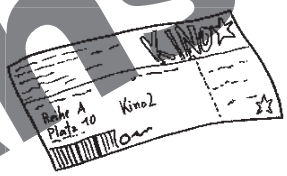	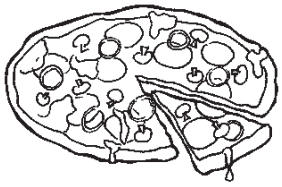
0,50 €	3 €	8 €	5 €
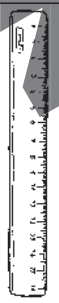	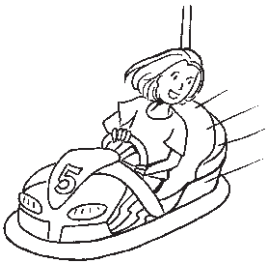	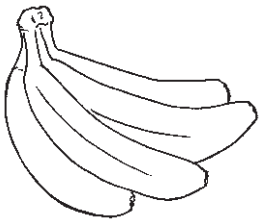	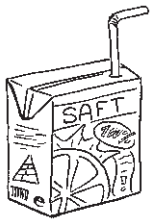
1,30 e	2,50 €	1,90 €	0,59 €

Download zur Ansicht VORSCHAU

netzwerk lernen
zur Vollversion

Name:

Thema: Schätzen von Geldwerten 1

Was kosten die Dinge? Schätze und verbinde!

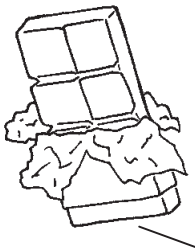

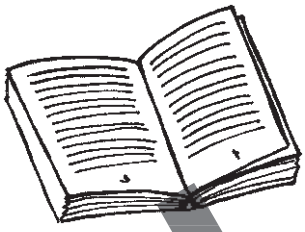

5 €	1 €	20 €	12 €

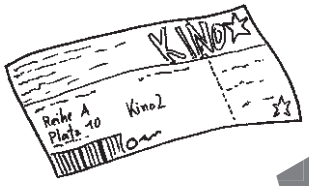

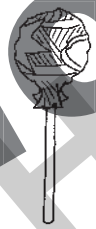

0,30 €	3 €	7,50 €	4,50 €

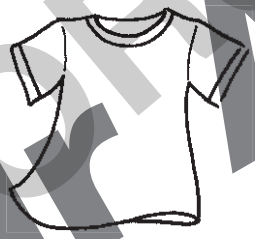

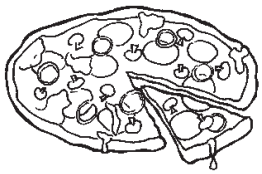

0,30 €	15 €	8 €	1,90 €

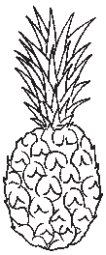

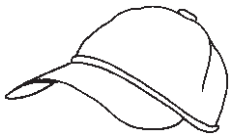

1,90 €	15,50 €	6,50 €	0,39 €

Download zur Ansicht VORSCHAU

netzwerk lernen

zur Vollversion

Name:

Thema: Schätzen von Geldwerten 2

Du hast 2 €. Schätze, was du dir dafür kaufen kannst! Kreuze an!

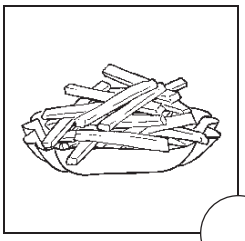
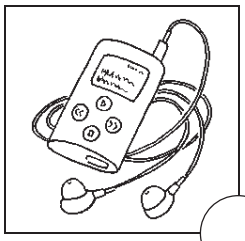
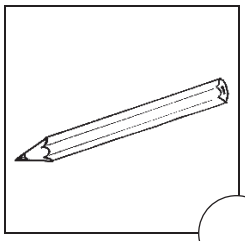
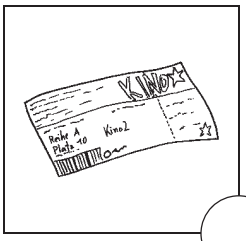

Marc hat 6 €. Was kann er sich dafür kaufen? Kreuze an!

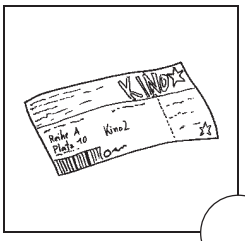

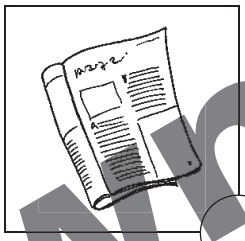
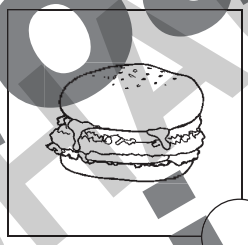
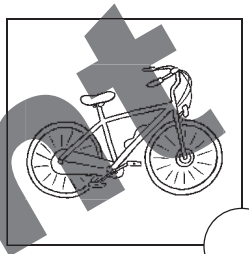

Christine hat 1 €. Was kann sie sich für 1 € kaufen? Kreuze an!

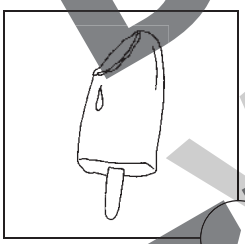
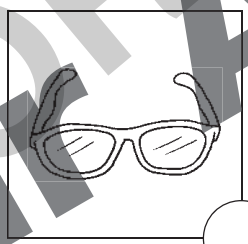
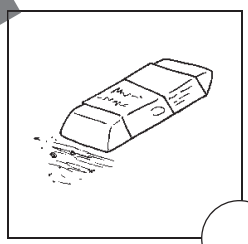
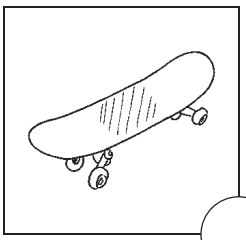

Finde eigene Beispiele!
Was kannst du dir für ..... € kaufen?

Download zur Ansicht

netzwerk lernen
zur Vollversion