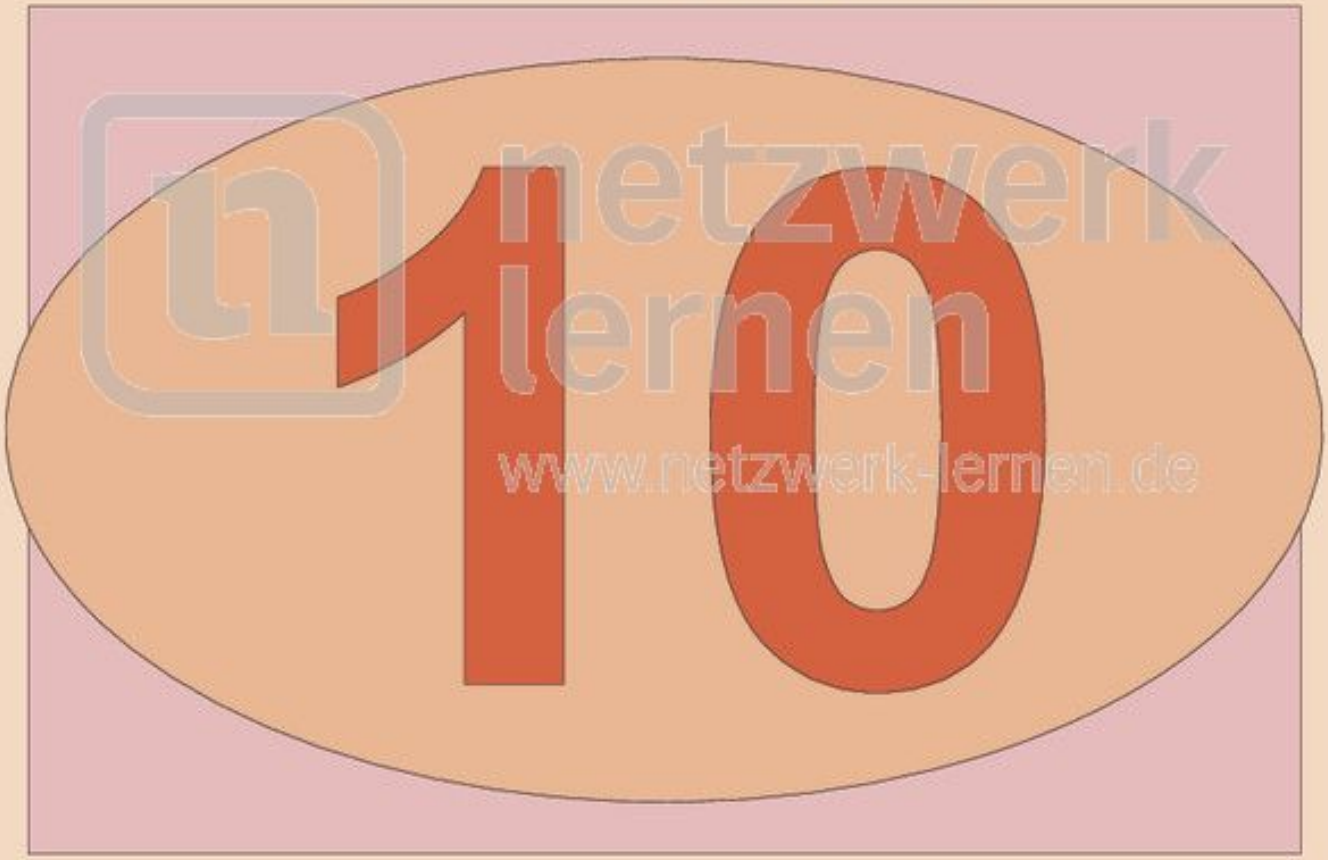

größte Zahl : 5 + kleinste Zahl = ?

2

6

25

30

4

Shift + Enter Zurück

Weiter Enter

(c) Michael Junge, Braunschweig

netzwerk lernen

zur Vollversion

Lösung 2

Shift + Enter Zurück

Weiter Enter

(c) Michael Junge, Braunschweig

netzwerk lernen

zur Vollversion

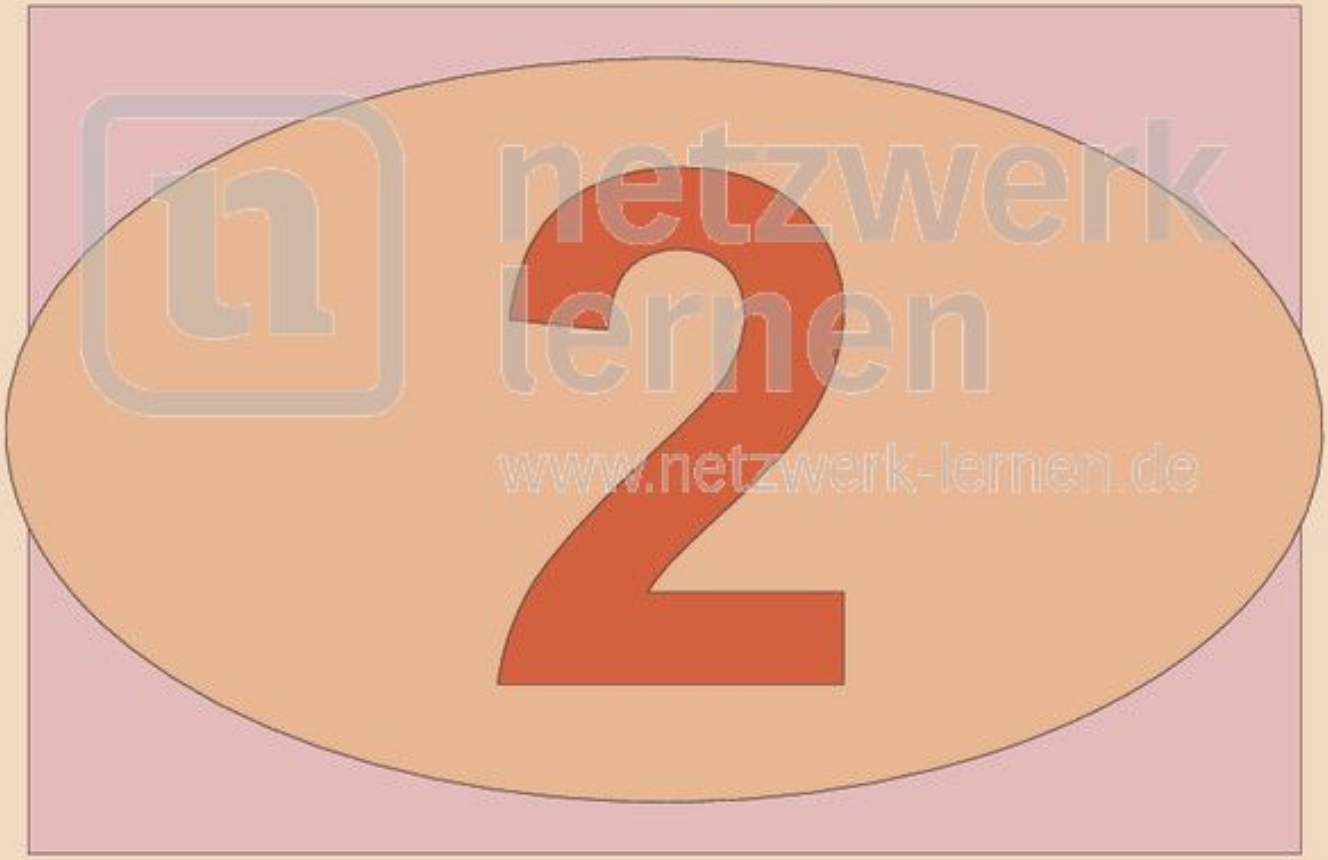

größte Zahl : 5 + kleinste Zahl = ?

3

2

1

4

5

Shift + Enter Zurück

Weiter Enter

(c) Michael Junge, Braunschweig

netzwerk lernen
www.netzwerk-lernen.de

netzwerk lernen

zur Vollversion

Lösung 3

Shift + Enter Zurück

Weiter Enter

(c) Michael Junge, Braunschweig

netzwerk lernen

zur Vollversion

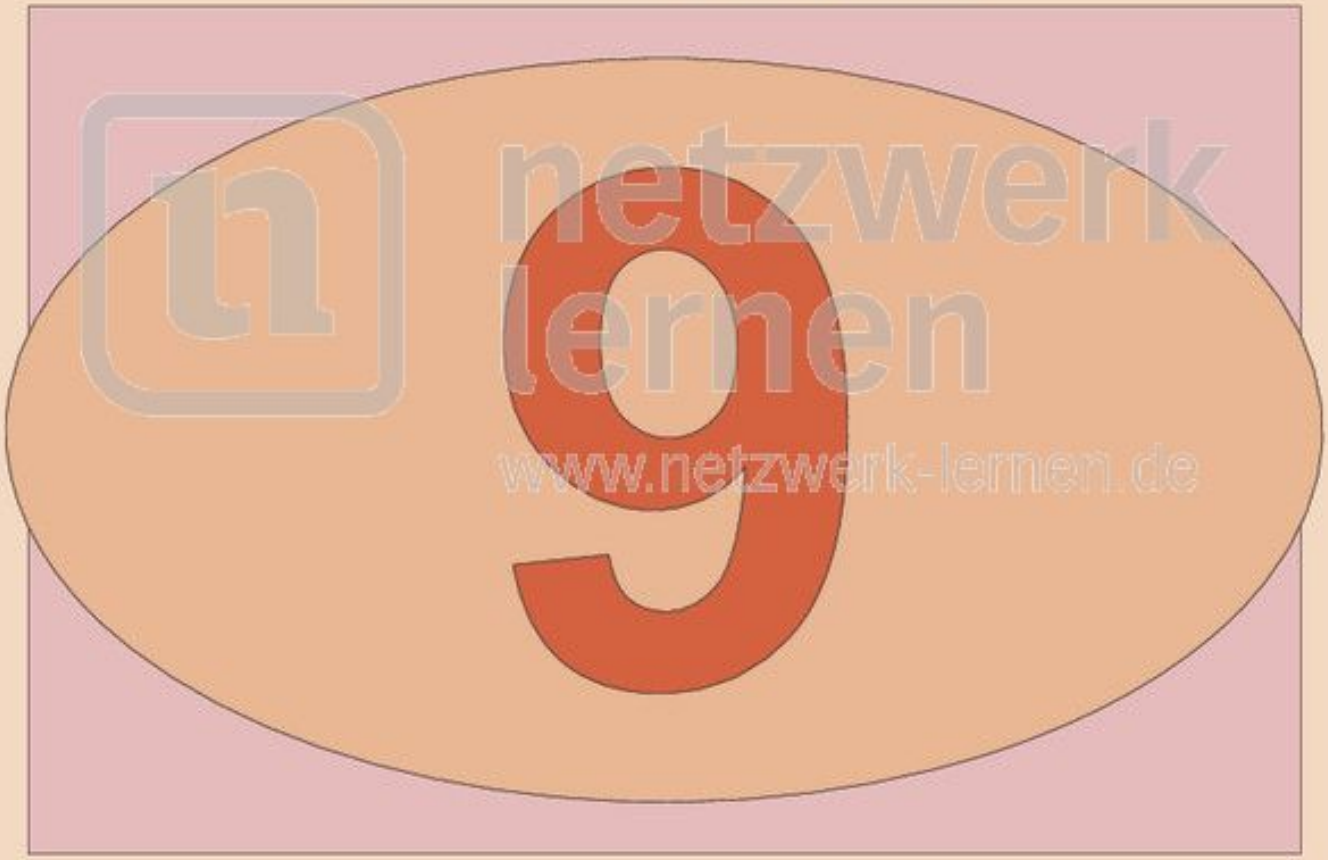

größte Zahl : 5 + kleinste Zahl = ?

4

30

2

4

35

Shift + Enter Zurück

Weiter Enter

(c) Michael Junge, Braunschweig

netzwerk lernen

zur Vollversion

Lösung 4

Shift + Enter Zurück

Weiter Enter

(c) Michael Junge, Braunschweig

netzwerk lernen

zur Vollversion

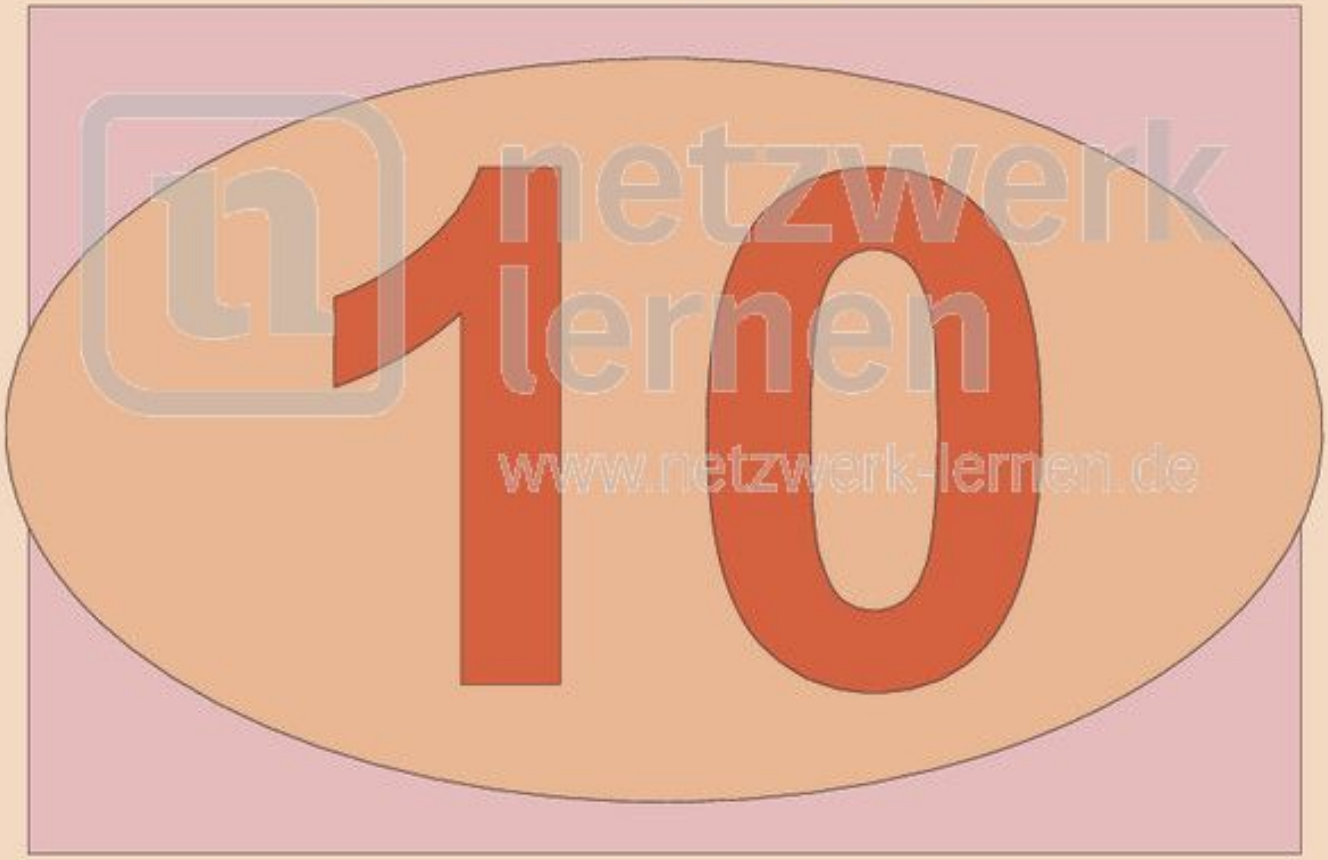

größte Zahl : 5 + kleinste Zahl = ?

5

4

35

40

2

Shift + Enter Zurück

Weiter Enter

(c) Michael Junge, Braunschweig

netzwerk lernen

zur Vollversion

Lösung 5

Shift + Enter Zurück

Weiter Enter

(c) Michael Junge, Braunschweig

netzwerk lernen

zur Vollversion