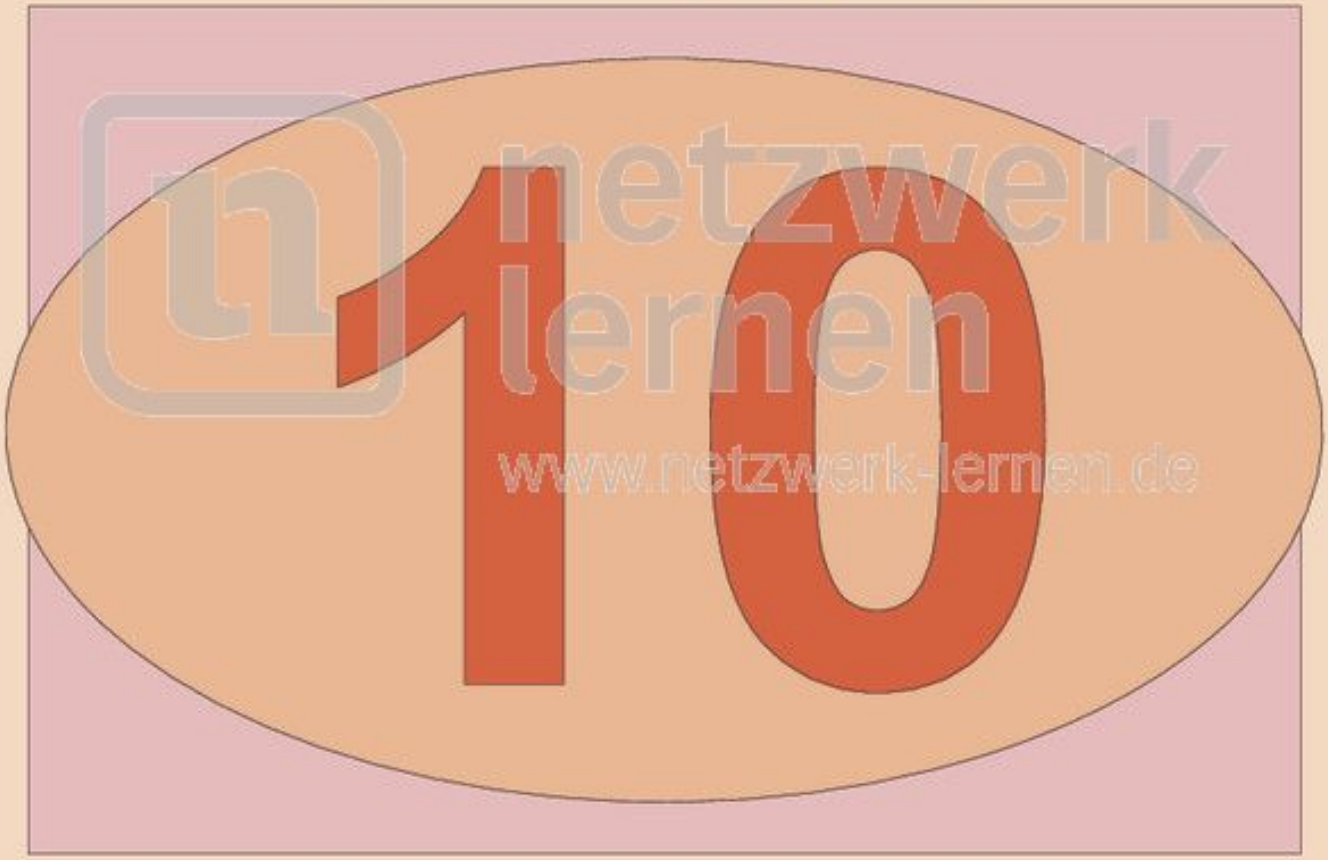

größte Zahl : 9 + kleinste Zahl = ?

2

6

45

54

4

Shift + Enter Zurück

Weiter Enter

(c) Michael Junge, Braunschweig

netzwerk lernen

zur Vollversion

Lösung 2

Shift + Enter Zurück

Weiter Enter

(c) Michael Junge, Braunschweig

netzwerk lernen

zur Vollversion

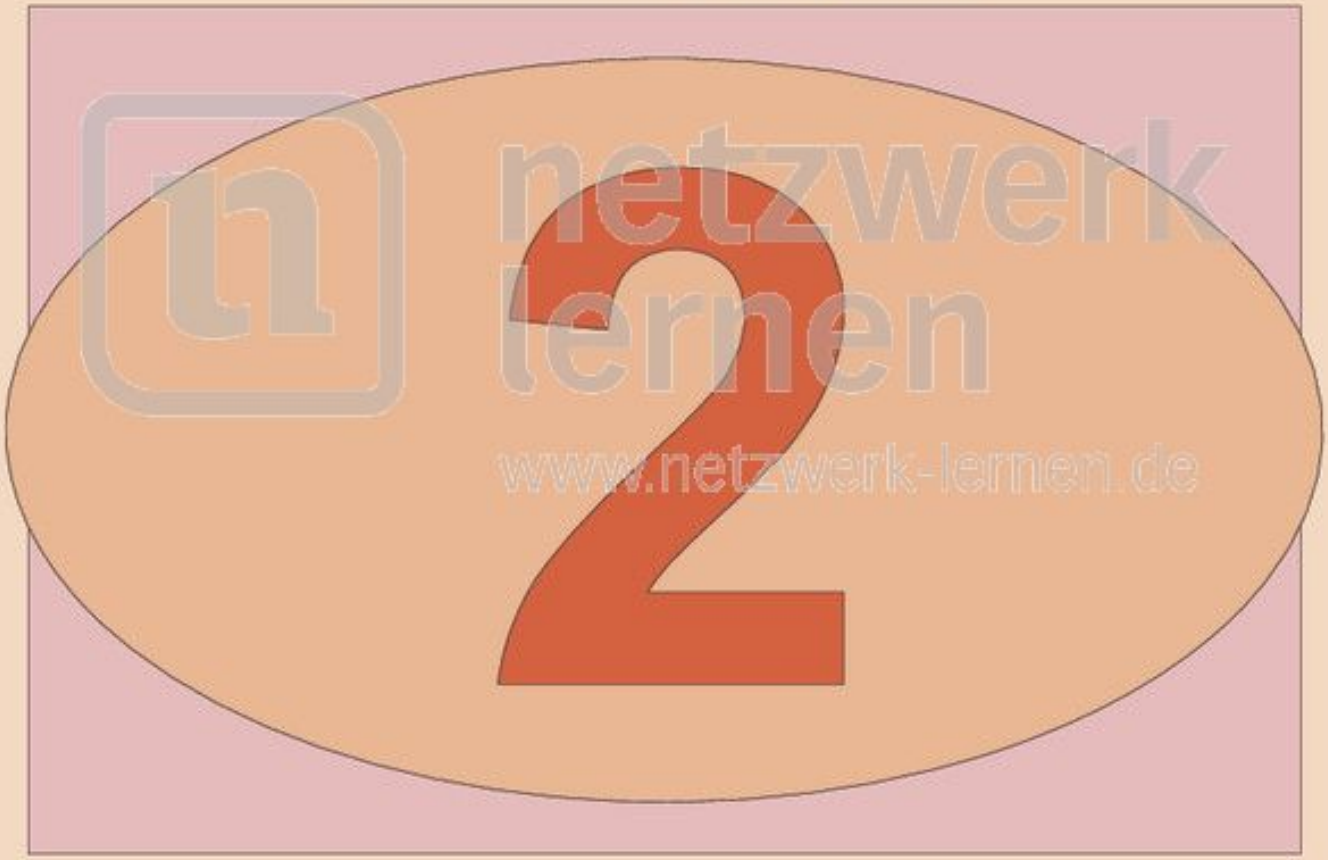

größte Zahl : 9 + kleinste Zahl = ?

3

3

1

7

9

Shift + Enter Zurück

Weiter Enter

(c) Michael Junge, Braunschweig

netzwerk lernen
www.netzwerk-lernen.de

netzwerk lernen

zur Vollversion

Lösung 3

Shift + Enter Zurück

Weiter Enter

(c) Michael Junge, Braunschweig

netzwerk lernen

zur Vollversion

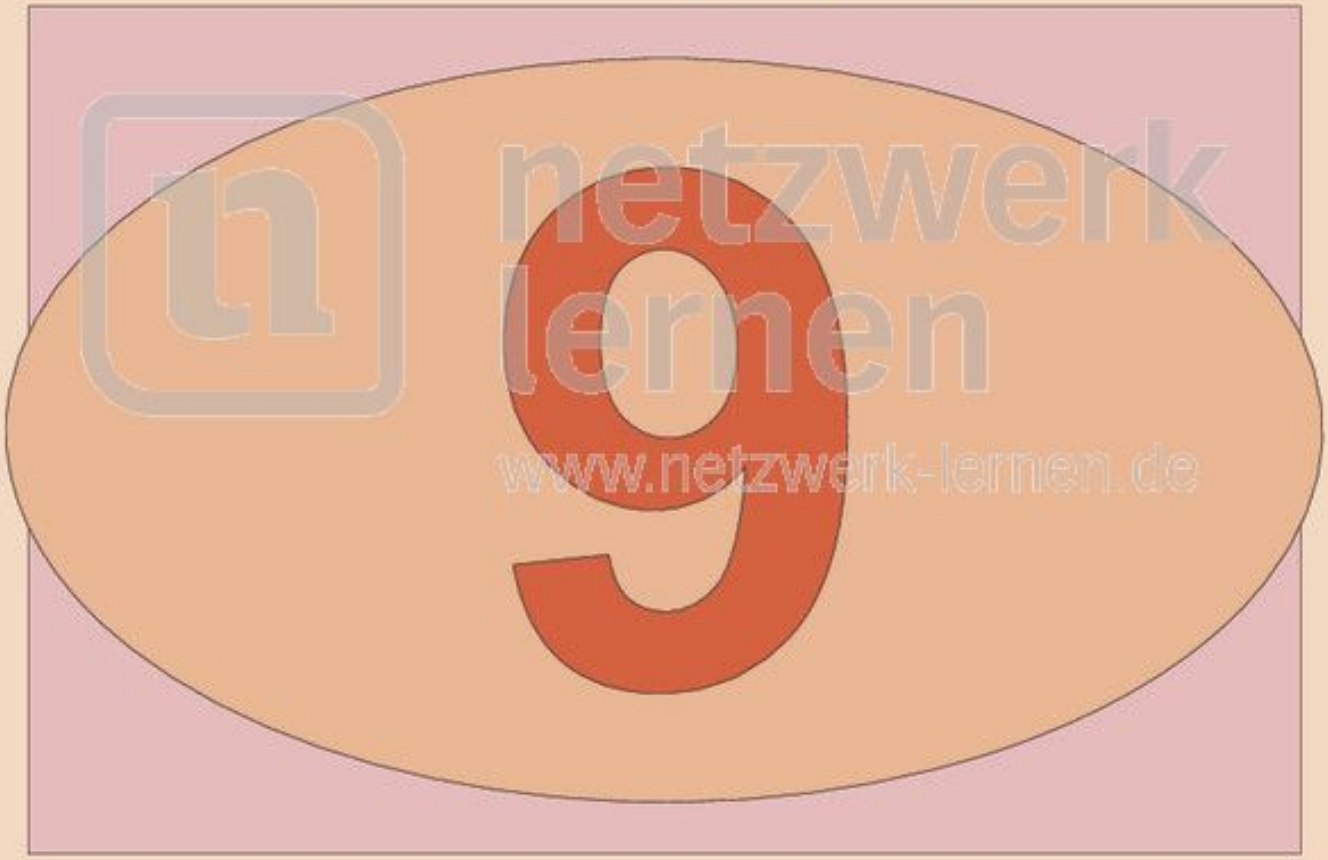

größte Zahl : 9 + kleinste Zahl = ?

4

54

2

4

63

Shift + Enter Zurück

Weiter Enter

(c) Michael Junge, Braunschweig

netzwerk lernen
www.netzwerk-lernen.de

netzwerk lernen

zur Vollversion

Lösung 4

Shift + Enter Zurück

Weiter Enter

(c) Michael Junge, Braunschweig

netzwerk lernen

zur Vollversion

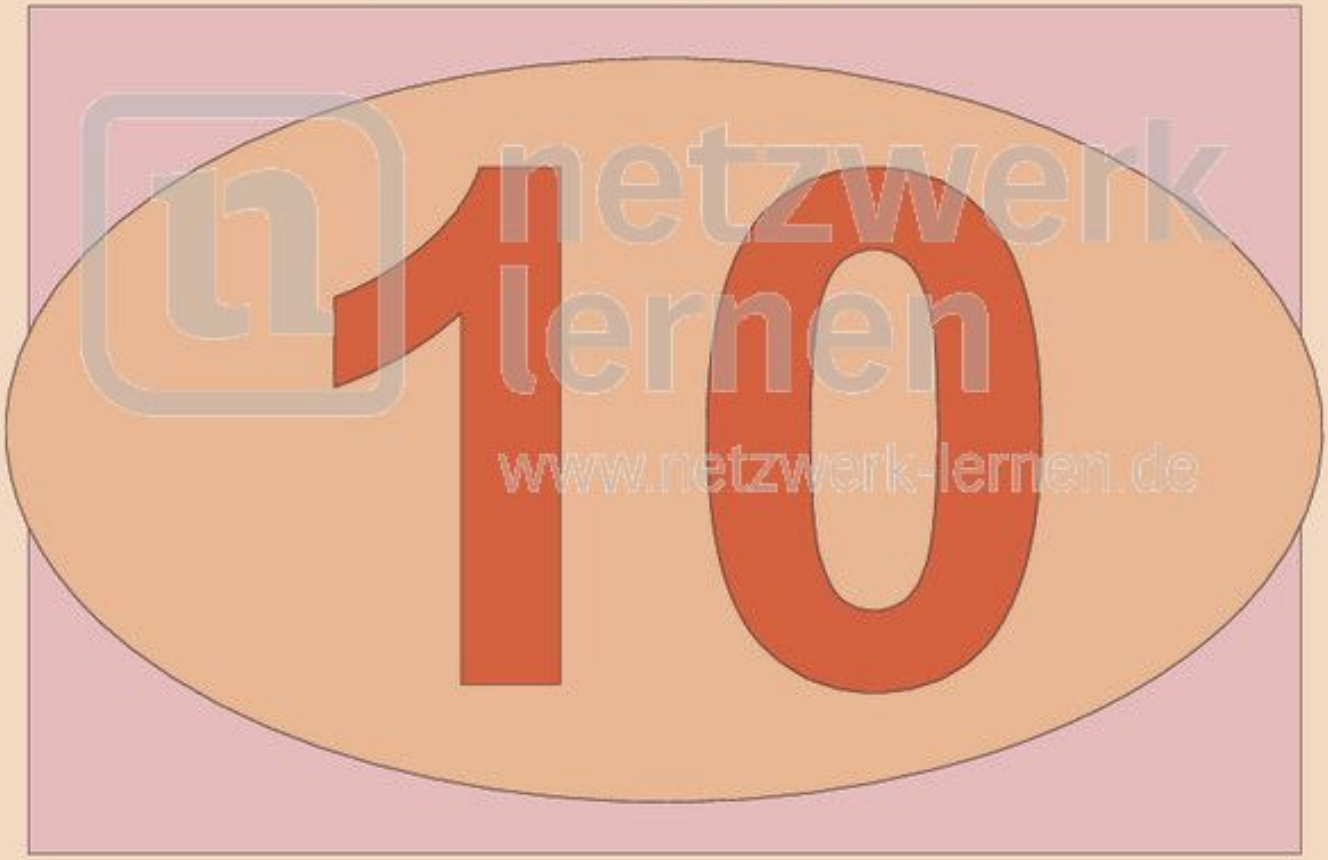

größte Zahl : 9 + kleinste Zahl = ?

5

4

63

72

2

Shift + Enter Zurück

Weiter Enter

(c) Michael Junge, Braunschweig

netzwerk lernen

zur Vollversion

Lösung 5

Shift + Enter Zurück

Weiter Enter

(c) Michael Junge, Braunschweig

netzwerk lernen

zur Vollversion